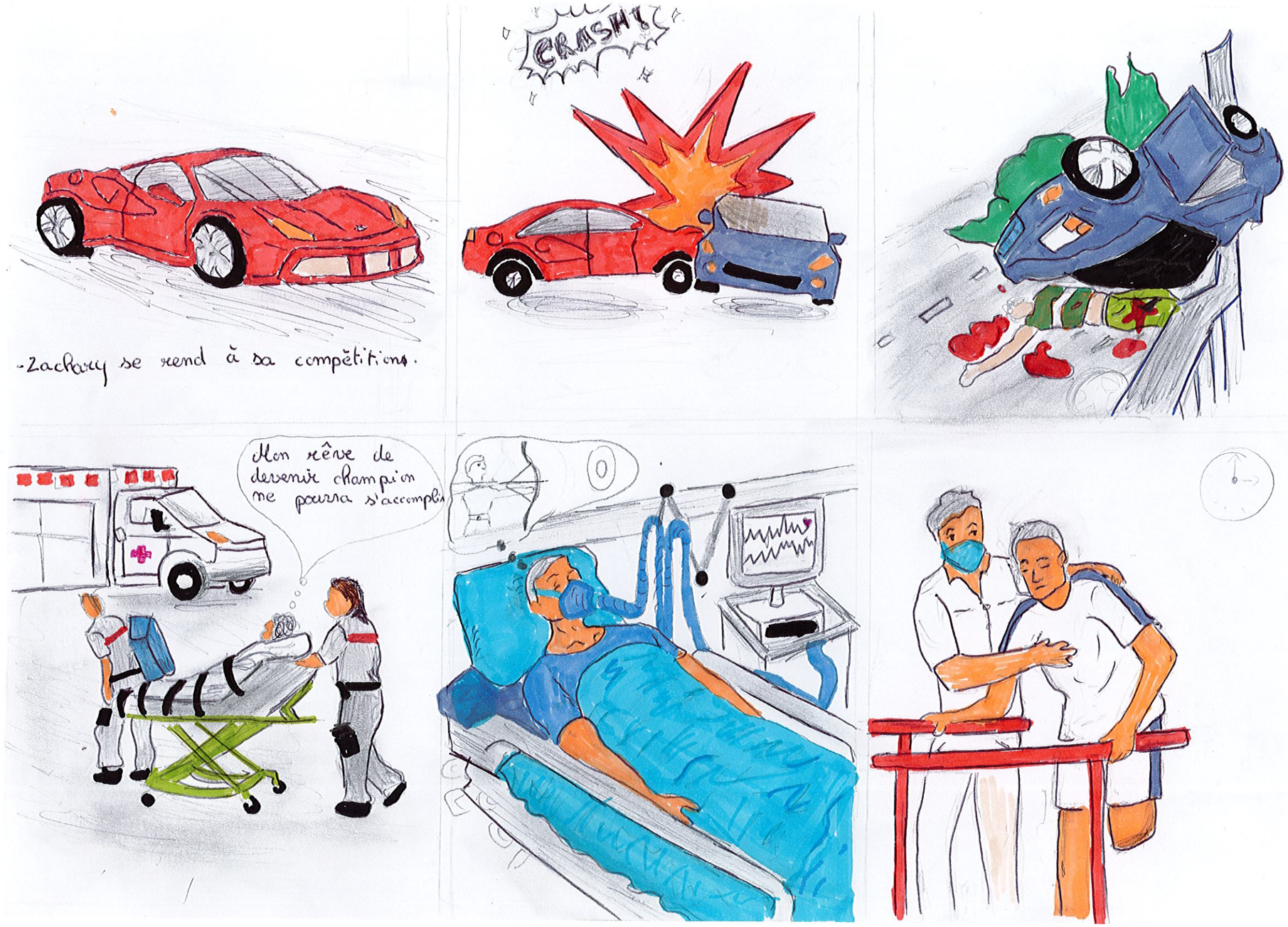

La courbe de la réussite

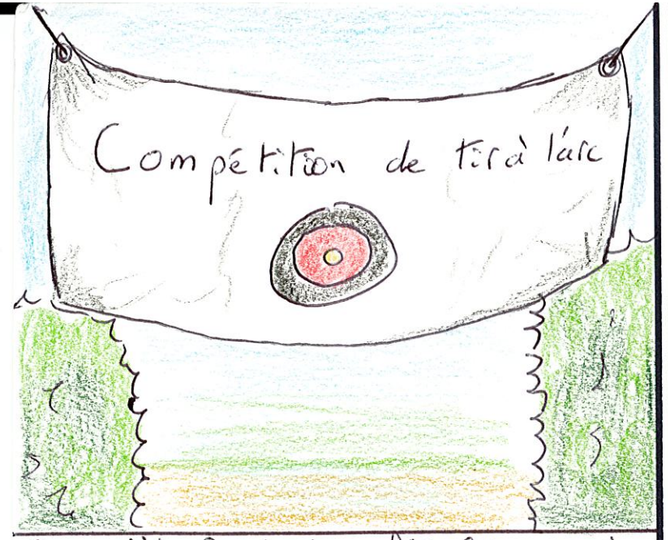

Aujourd'hui c'est enfin le grand jour.

Il pourra enfin montrer ses capacités.

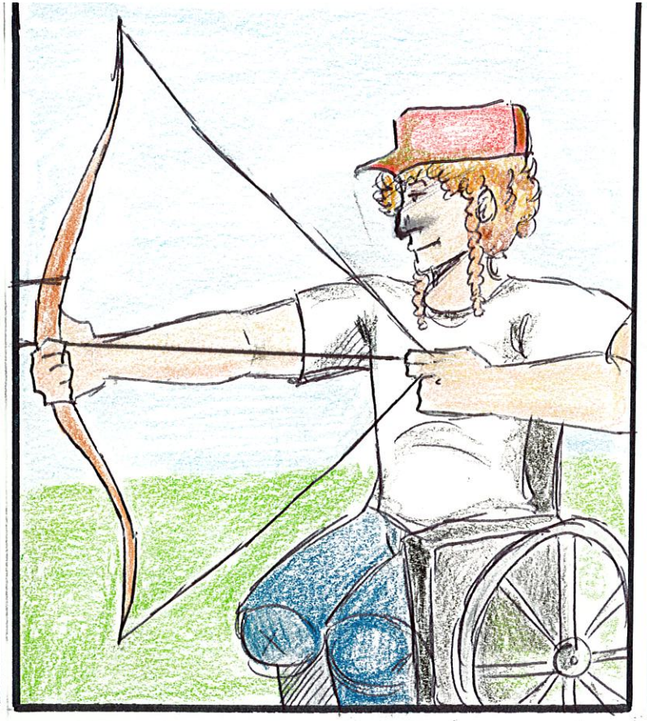

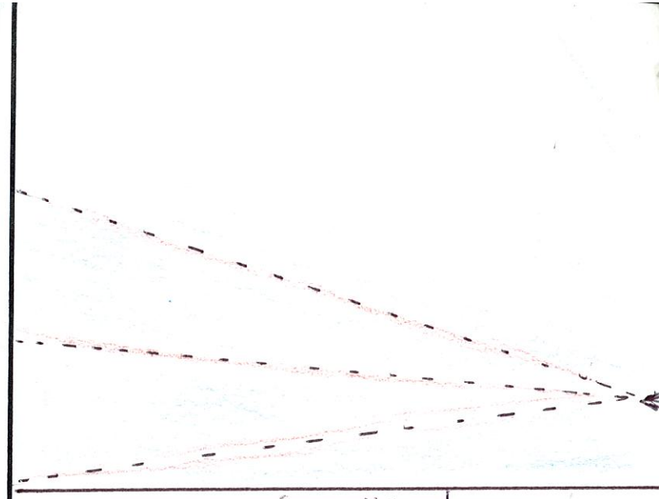

Zachary se rappelle de son cours de physique. Pour une même force appliquée sur une flèche, la distance dépend de l'angle de tir.

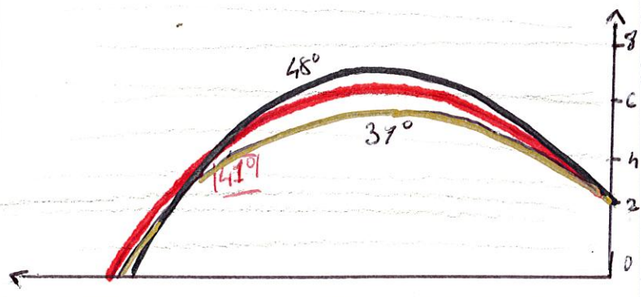

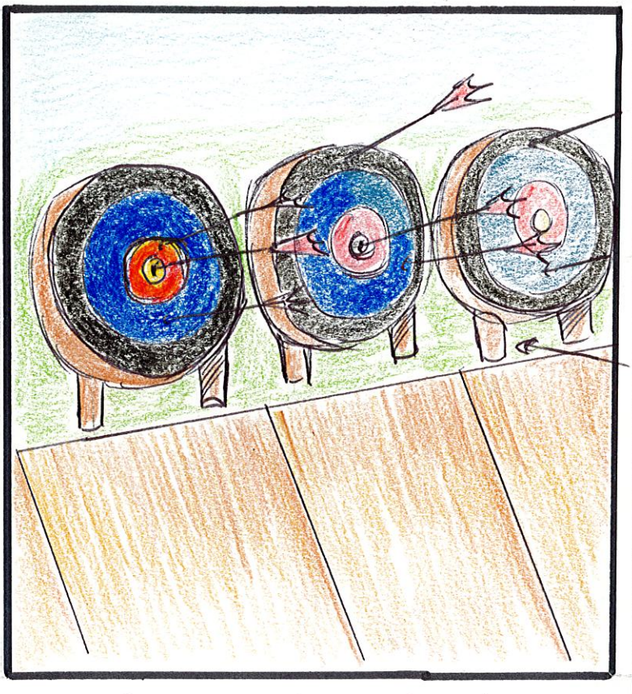

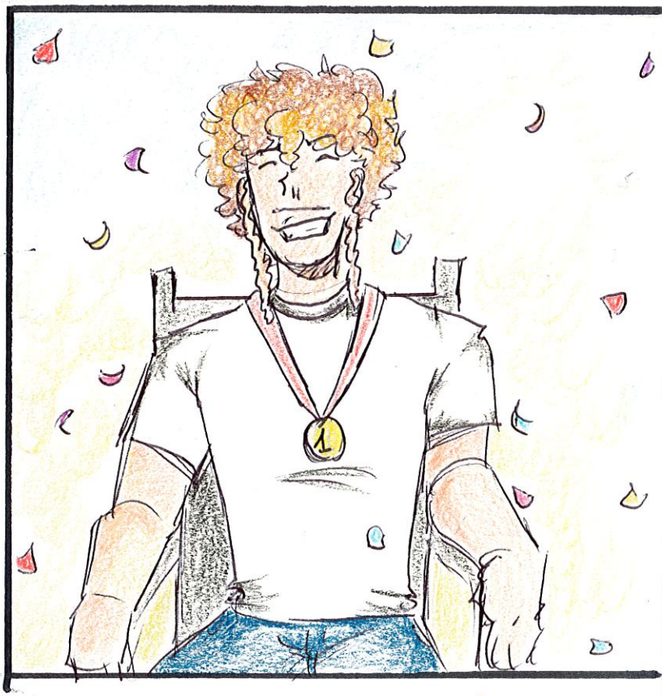

Il choisit 41° car pour un angle inférieur ou supérieur 41° la flèche irait moins loin.

La courbe de la réussite