Le détecteur LHCb

Masterclass @ LAL - 2016

Victor Renaudin & Yasmine Amhis

Votre Mission:

Mesurer le temps de vie de la particule D^0

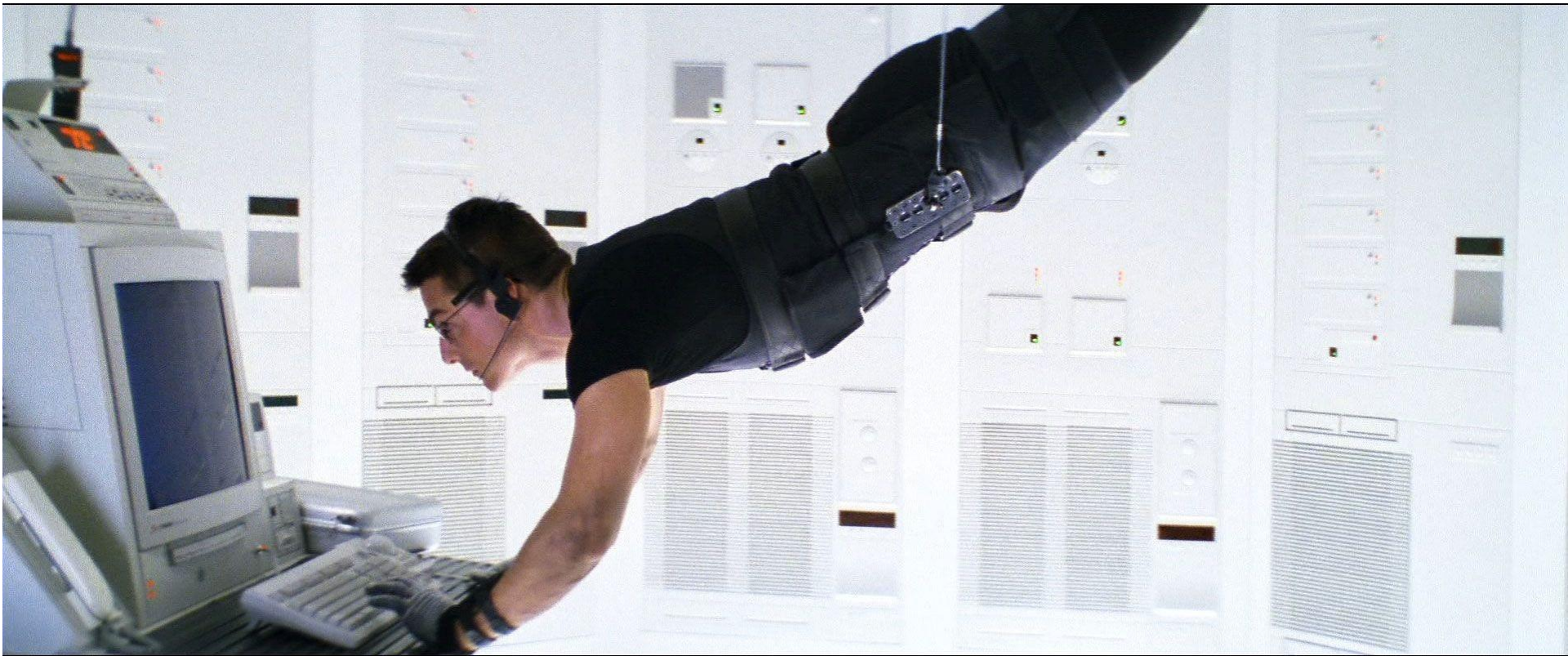

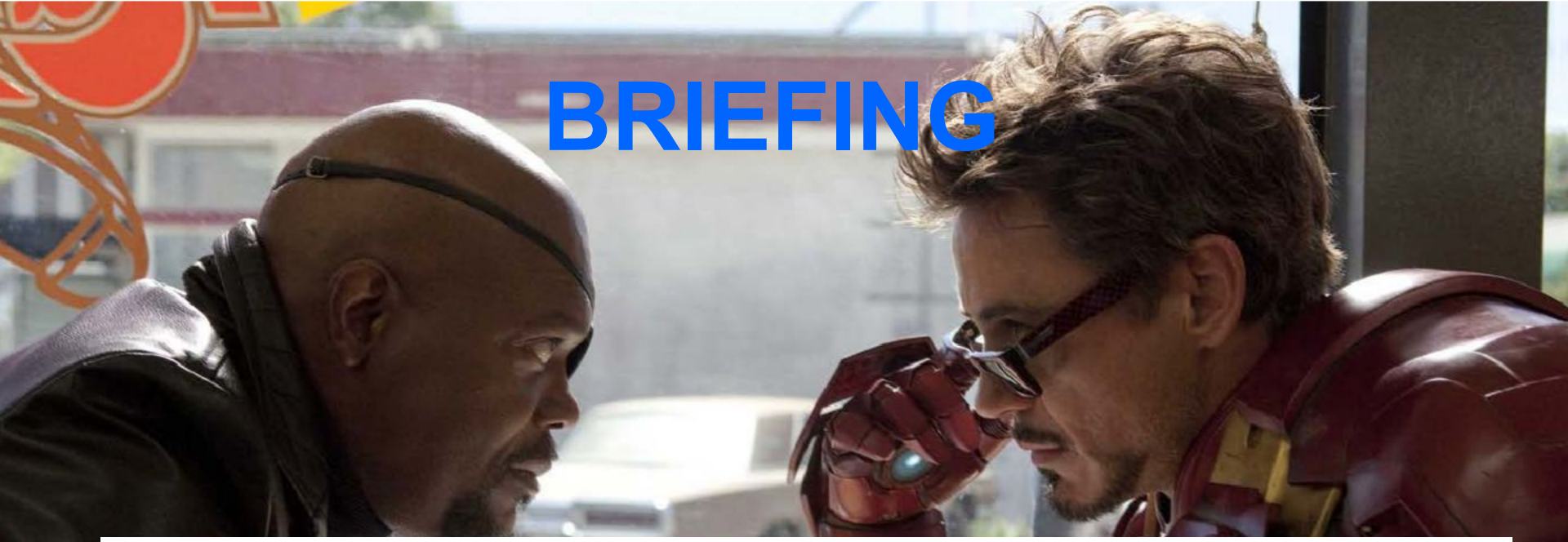

BRIEFING

1. Pourquoi les particules ont une vie ?
2. Comment mesure-t-on un temps de vie ?
3. Pourquoi la particule D^0 ?
4. Le détecteur LHCb.
5. Comment mesure-t-on une masse ?

Pourquoi les particules ont une vie ?

Un monde de particules

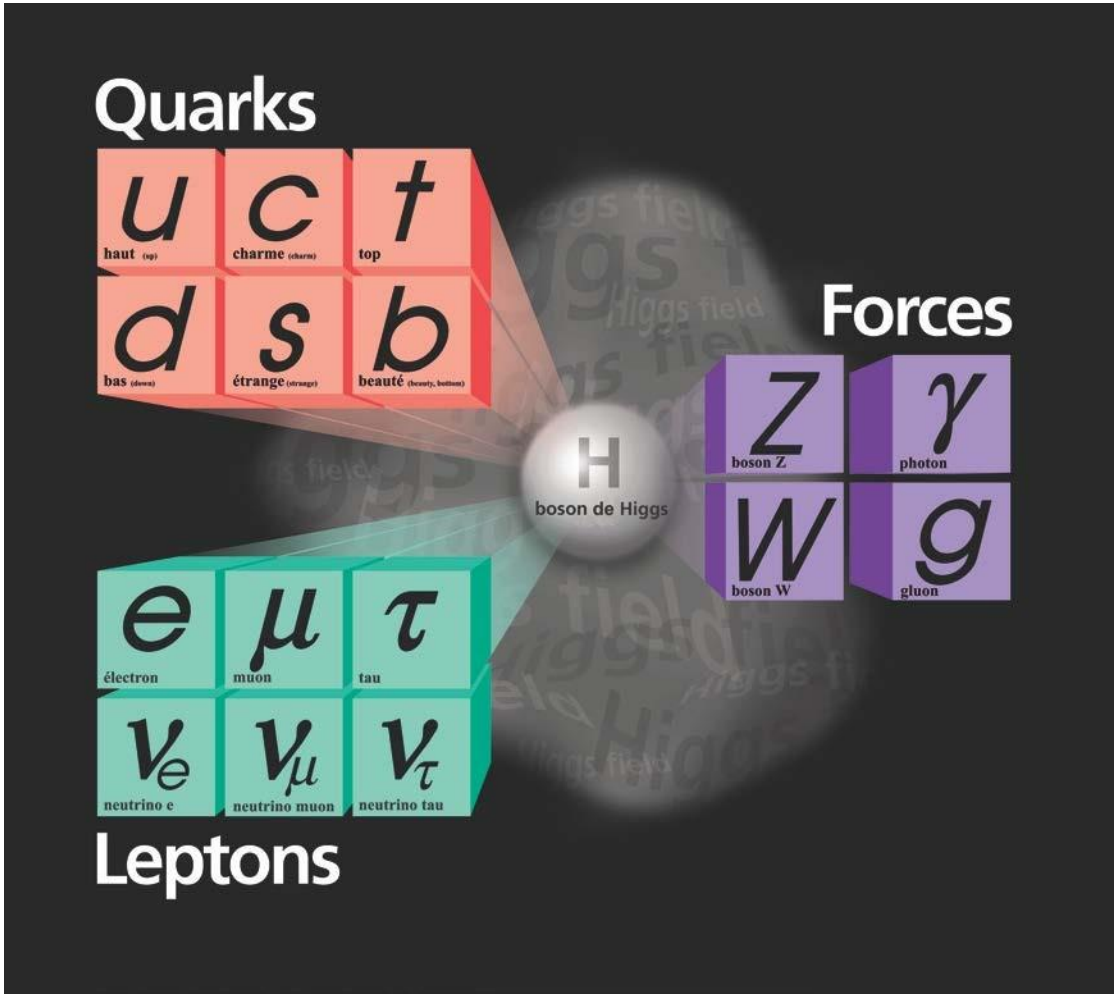

Il existe un petit nombre de particules fondamentales.

Bien plus petites que les atomes!

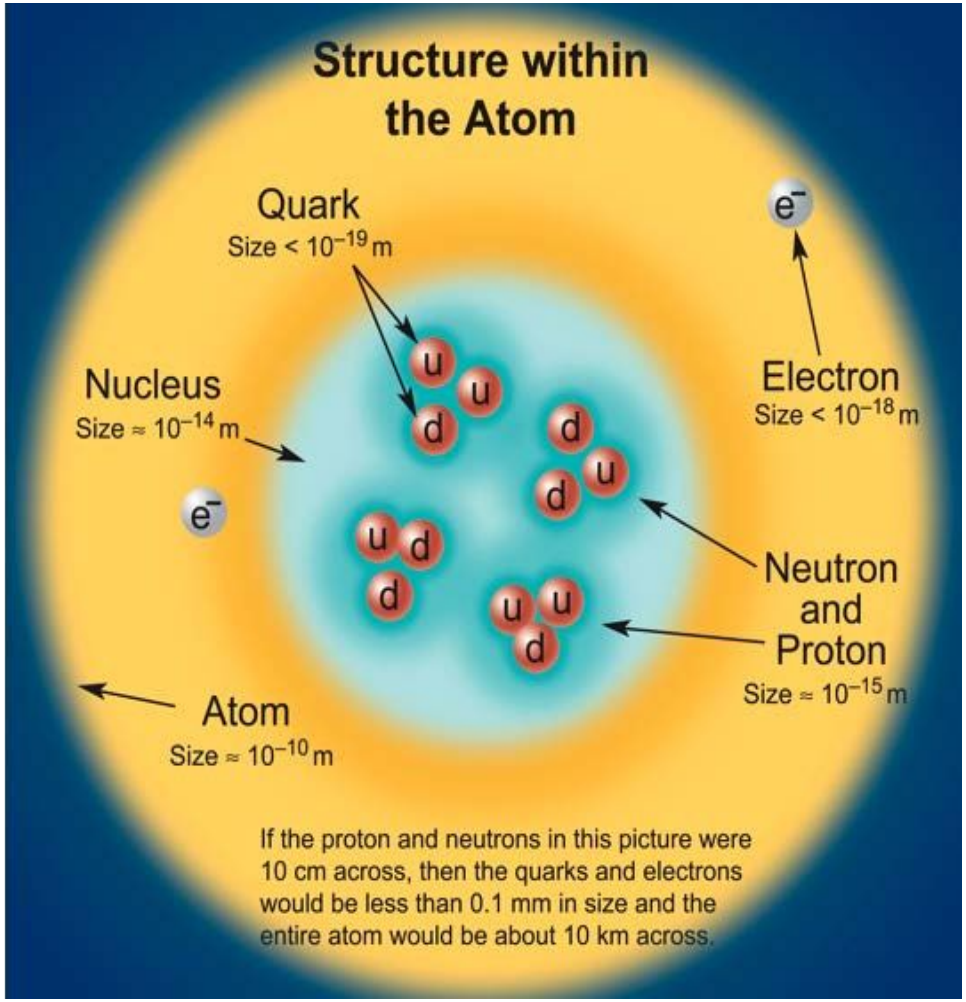

Elles sont les briques formant la matière:

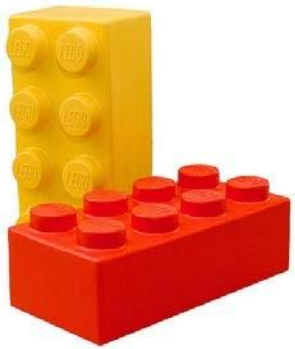

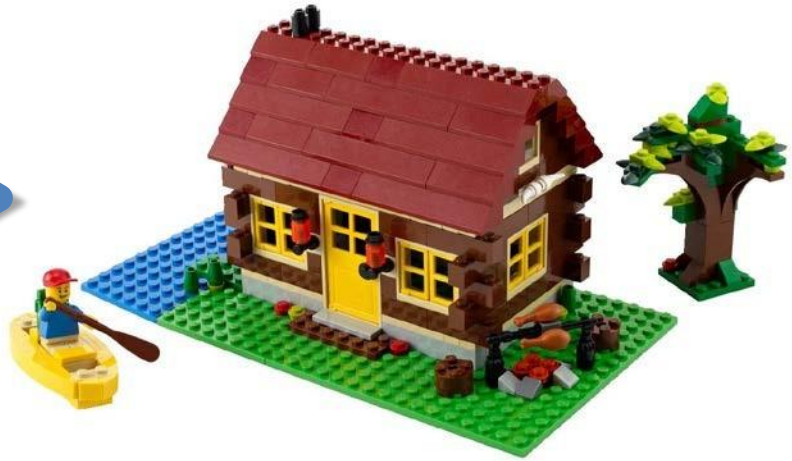

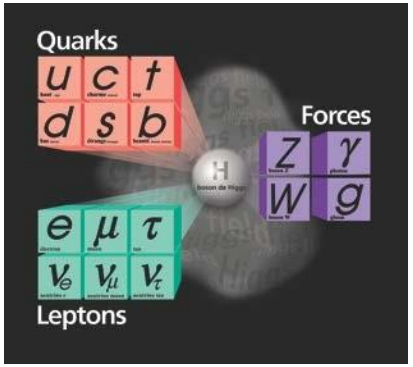

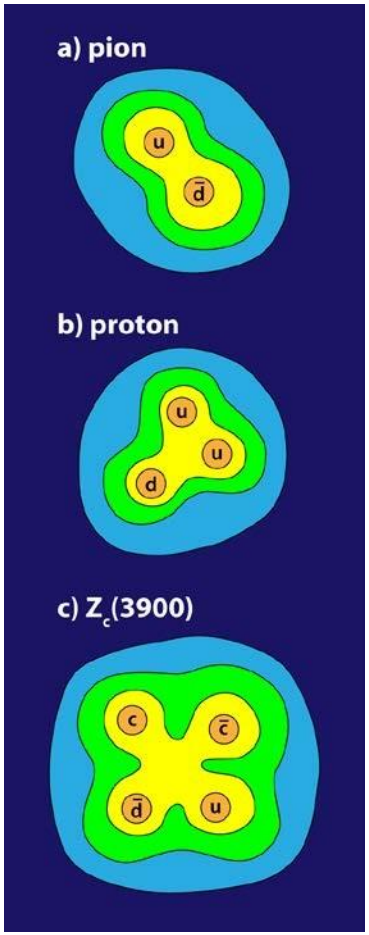

Elles s'assemblent de plusieurs façon

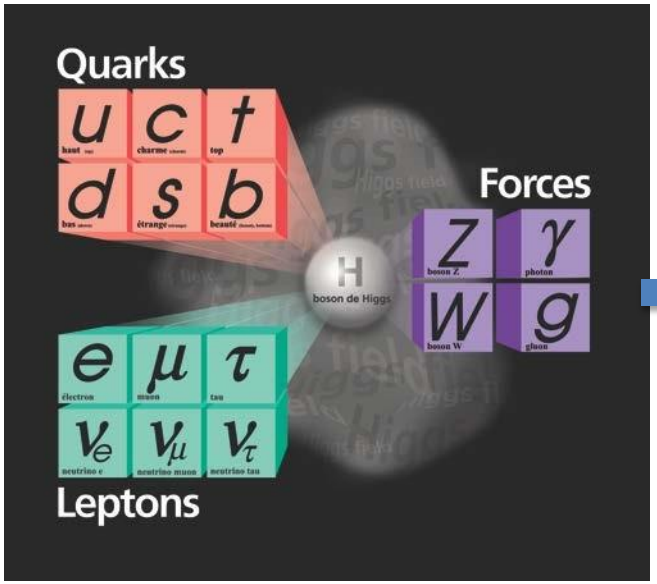

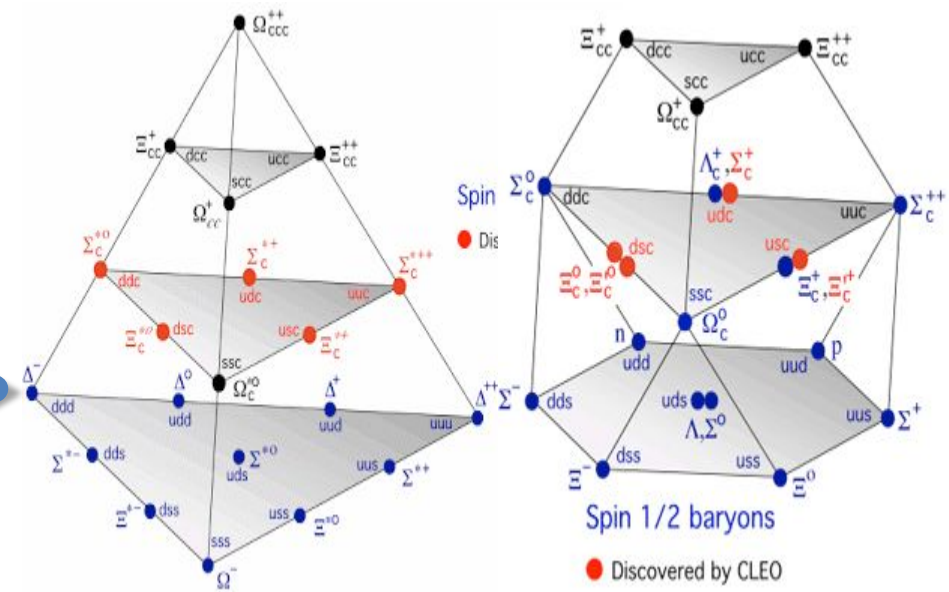

Il existe un petit nombre de particules fondamentales.

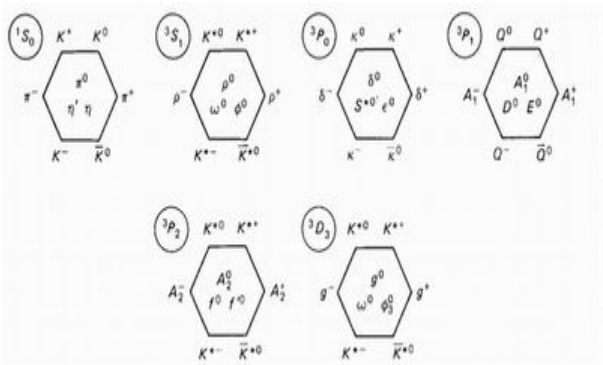

Et un très grand nombre de combinaisons de quarks !

Quelles sortes de particules existe-t-il?

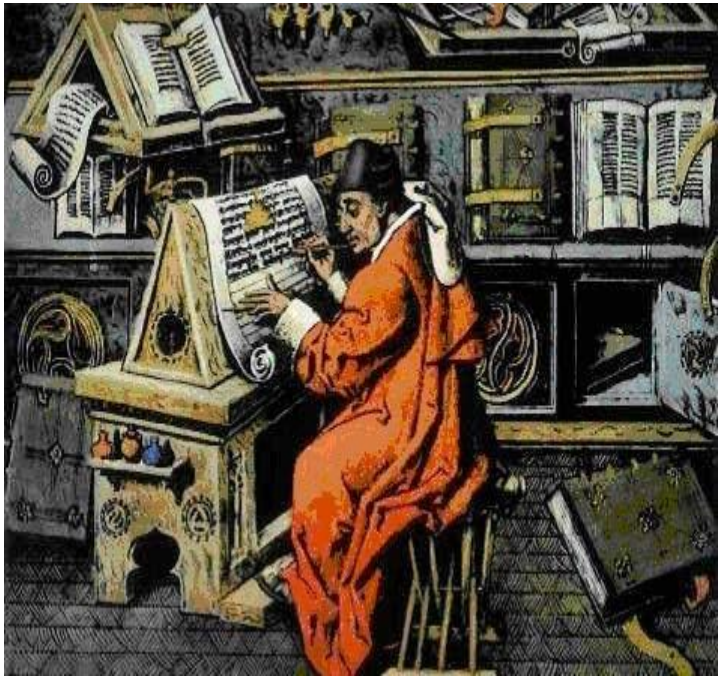

Les érudits des anciens temps, décrivaient la Nature dans leurs parchemins

Quelle sorte de particules existe-t-il?

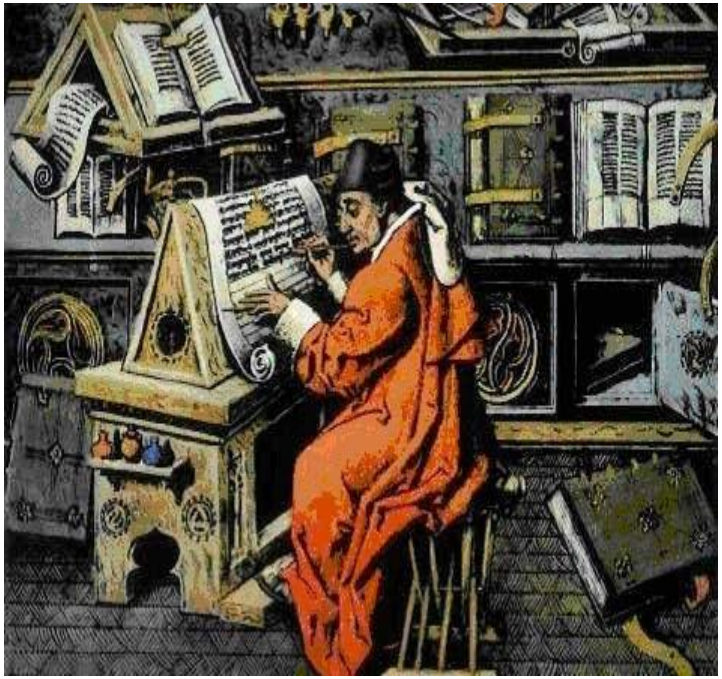

Les érudits des anciens temps, décrivaient la Nature dans leurs parchemins

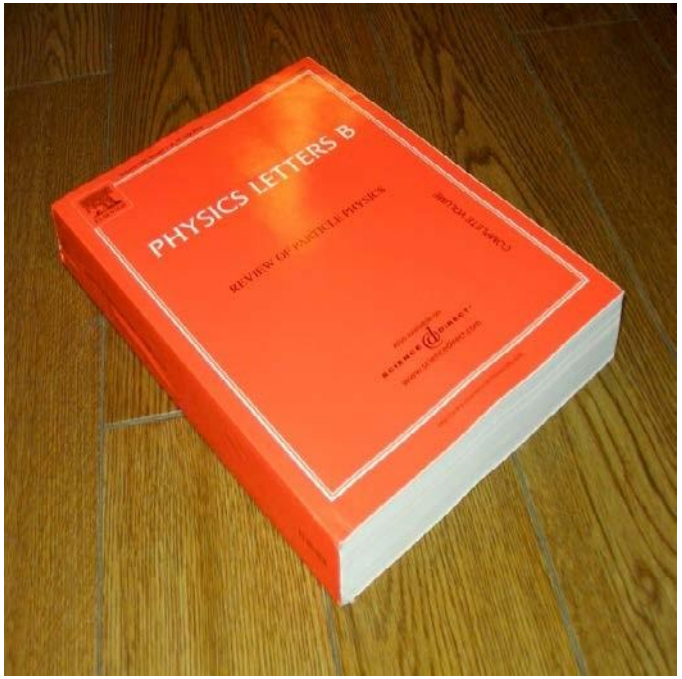

Nous avons le Particule Data Book!

Que forment les quarks?

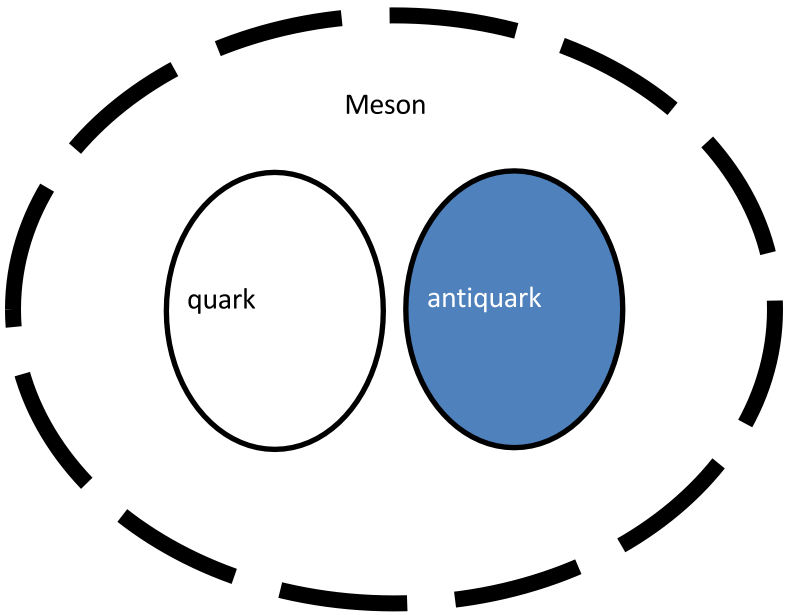

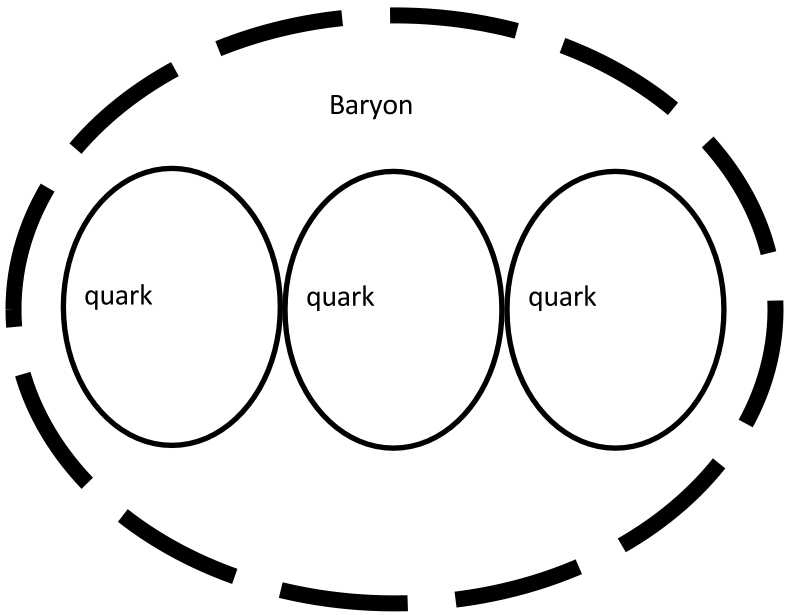

Deux types de combinaison : **méson** ou **baryon**.

Que forment les quarks?

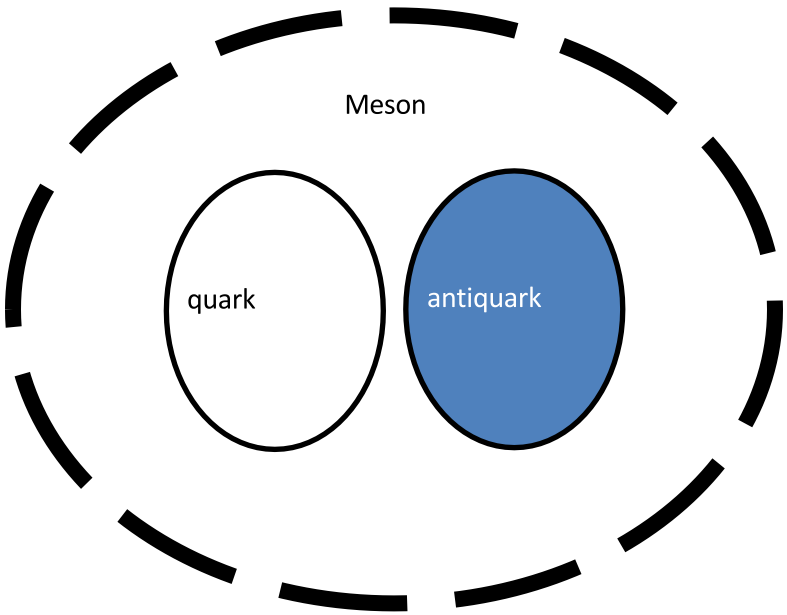

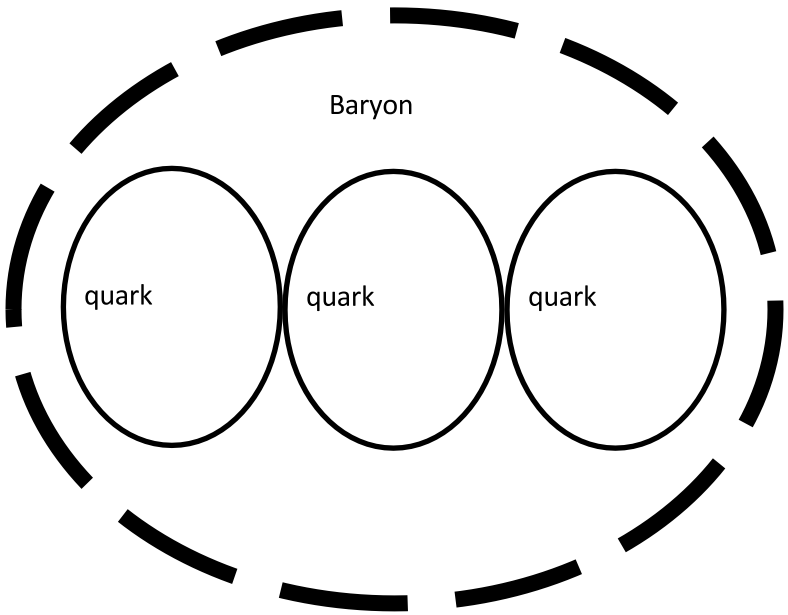

Deux types de combinaison : **méson** ou **baryon**.

Les **Antiparticules** ont une **même masse** mais une **charge opposée** aux Particules, elle sont supposées interagir de la même façon.

Que forment les quarks?

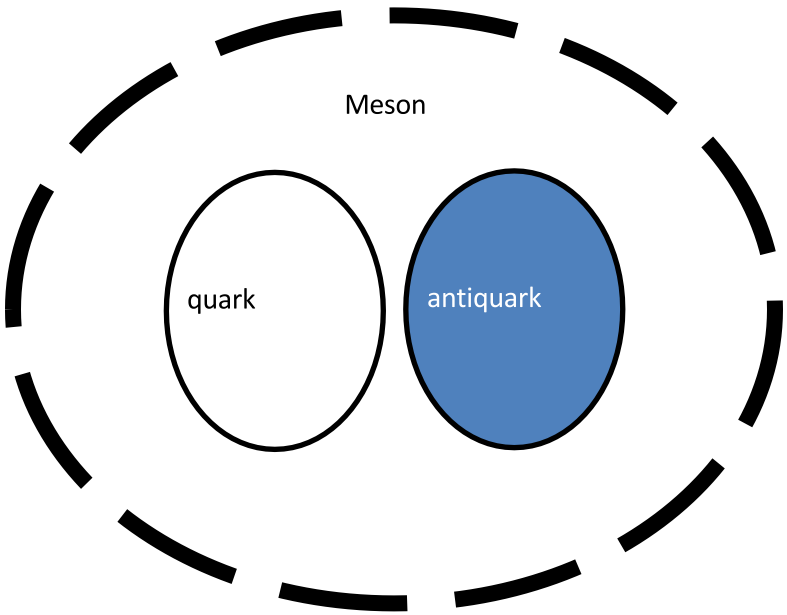

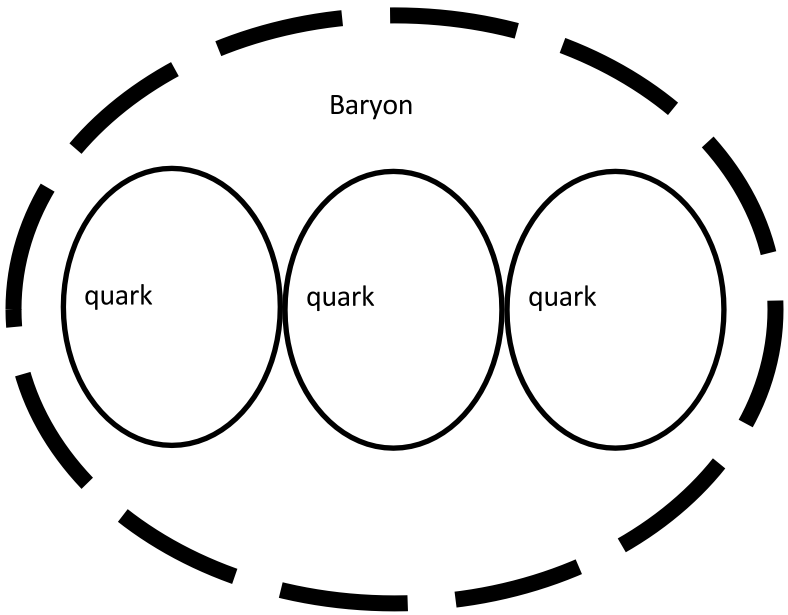

Deux types de combinaison : **méson** ou **baryon**.

Les **Antiparticules** ont une **même masse** mais une **charge opposée** aux Particules, elle sont supposées interagir de la même façon.

<u>Exemple</u>:

électron : masse m = 9.10^{-31} kg charge q=**-**$1.6.10^{-19}$ C

anti-électron: masse m = 9.10^{-31} kg charge q=**+**$1.6.10^{-19}$ C

Les quarks se désintègrent!

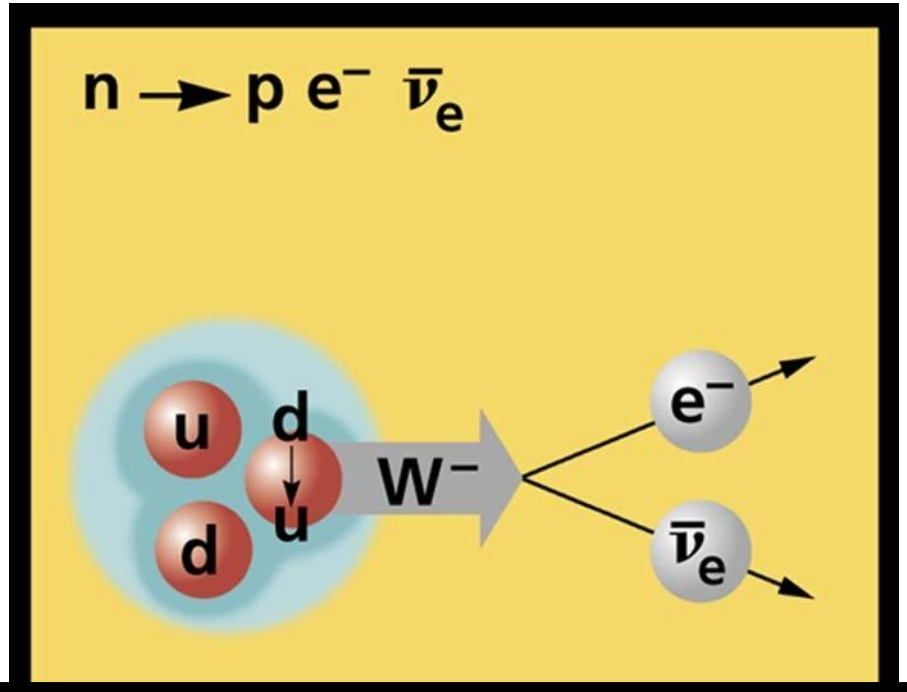

- A l'intérieur du neutron, un **quark down se transforme en quark up**.
- Transformation avec émission d'autres particules : désintégration.
- Le **neutron se transforme en proton!**
- Le neutron est une particule qui a une durée de vie
- limitée.

Le proton, lui, est une particule stable.

Combien de temps vit une particule?

Type	Name	Symbol	Energy (MeV)	Mean lifetime
Lepton	Electron / Positron	e^- / e^+	0.511	$> 4.6 \times 10^{26}$ years
	Muon / Antimuon	μ^- / μ^+	105.7	2.2×10^{-6} seconds
	Tau lepton / Antitau	τ^- / τ^+	1777	2.9×10^{-13} seconds
Meson	Neutral Pion	π^0	135	8.4×10^{-17} seconds
	Charged Pion	π^+ / π^-	139.6	2.6×10^{-8} seconds
Baryon	Proton / Antiproton	p^+ / p^-	938.2	$> 10^{29}$ years
	Neutron / Antineutron	$n / \bar{n}$	939.6	885.7 seconds
Boson	W boson	W^+ / W^-	80,400	10^{-25} seconds
	Z boson	Z^0	91,000	10^{-25} seconds

Temps de vie ≈ Demi-vie d'un élément radioactif.

Combien de temps vit une particule?

Type	Name	Symbol	Energy (MeV)	Mean lifetime
Lepton	Electron / Positron	e^- / e^+	0.511	$> 4.6 \times 10^{26}$ years
	Muon / Antimuon	μ^- / μ^+	105.7	2.2×10^{-6} seconds
	Tau lepton / Antitau	τ^- / τ^+	1777	2.9×10^{-13} seconds
Meson	Neutral Pion	π^0	135	8.4×10^{-17} seconds
	Charged Pion	π^+ / π^-	139.6	2.6×10^{-8} seconds
Baryon	Proton / Antiproton	p^+ / p^-	938.2	$> 10^{29}$ years
	Neutron / Antineutron	$n / \bar{n}$	939.6	885.7 seconds
Boson	W boson	W^+ / W^-	80,400	10^{-25} seconds
	Z boson	Z^0	91,000	10^{-25} seconds

Les durées de vie sont très variées : vous allez en mesurez une particulièrement petite...

Comment mesure-t-on un temps de vie ?

Comment mesurer un temps de vie?

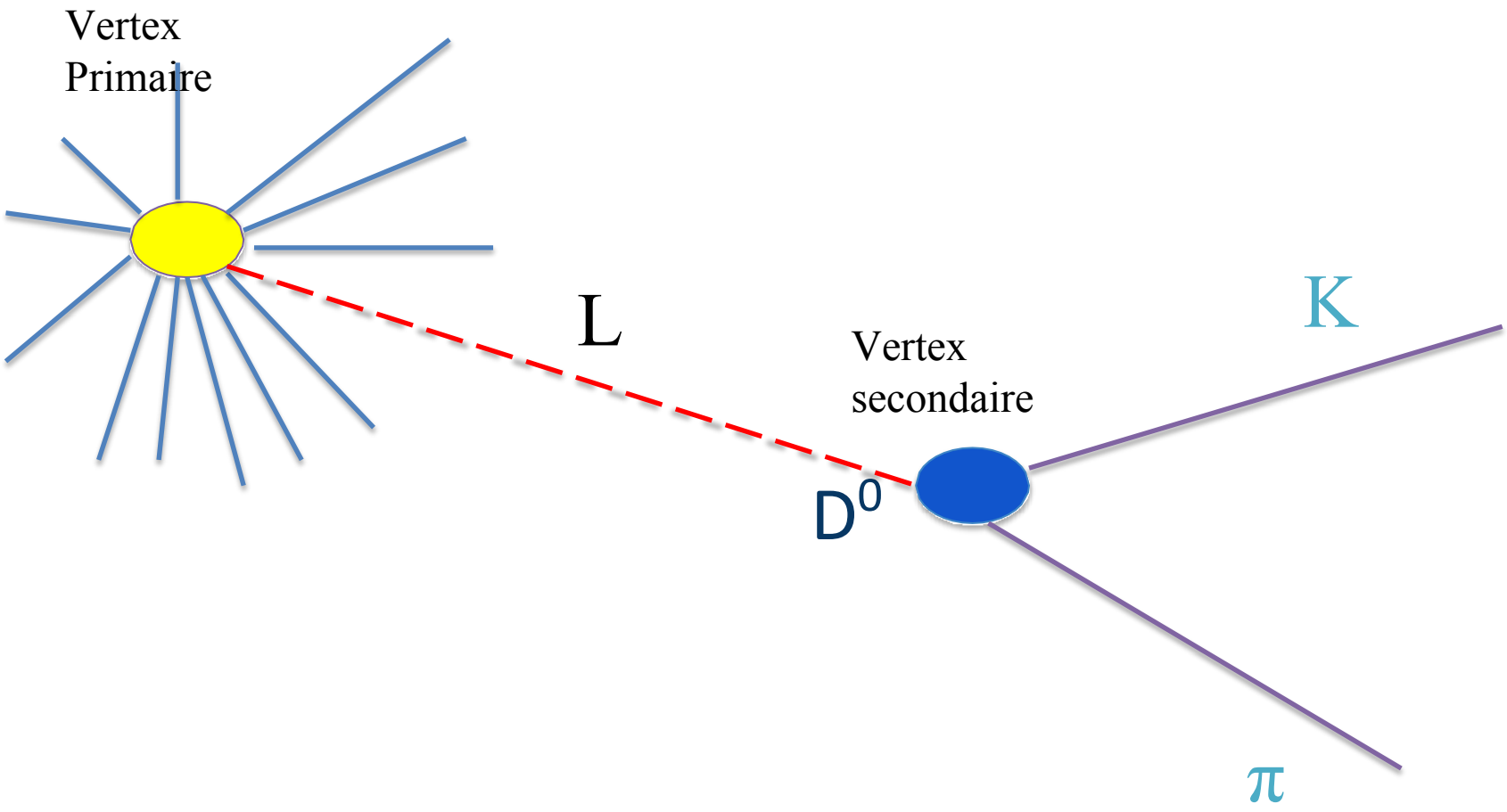

Comment mesurer un temps de vie?

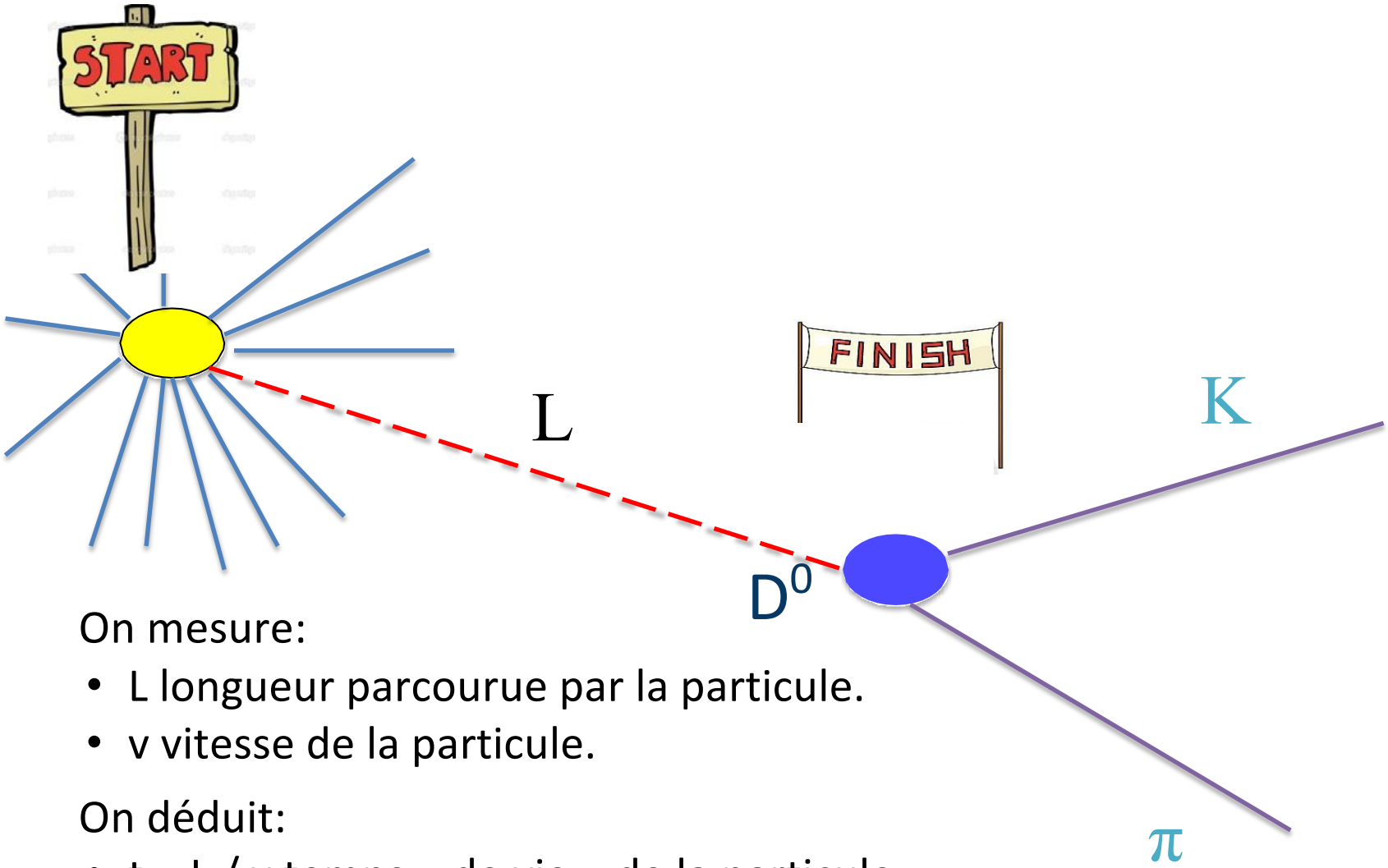

On mesure:

- L longueur parcourue par la particule.
- v vitesse de la particule.

On déduit:

- t = L / v temps « de vie » de la particule.

Comment mesurer une durée de vie courte ?

Par exemple, prenez une particule qui vit en moyenne 10^{-12} seconde

Comment mesurer une durée de vie courte ?

Par exemple, prenez une particule qui vit en moyenne 10^{-12} seconde

Quelle distance parcourt elle si elle va à une vitesse très proche de celle de la lumière?

Comment mesurer une durée de vie courte ?

Par exemple, prenez une particule qui vit en moyenne 10^{-12} seconde
Quelle distance parcourt elle si elle va à une vitesse très proche de celle de la lumière?

$c = 3.10^{8}$ m/s

Donc elle parcourt 3.10^{-4} m, ou **0.3 mm**

Comment mesurer une durée de vie courte ?

Par exemple, prenez une particule qui vit en moyenne 10^{-12} seconde
Quelle distance parcourt elle si elle va à une vitesse très proche de celle de la lumière?

$c = 3.10^{8}$ m/s

Donc elle parcourt 3.10^{-4} m, ou **0.3 mm**

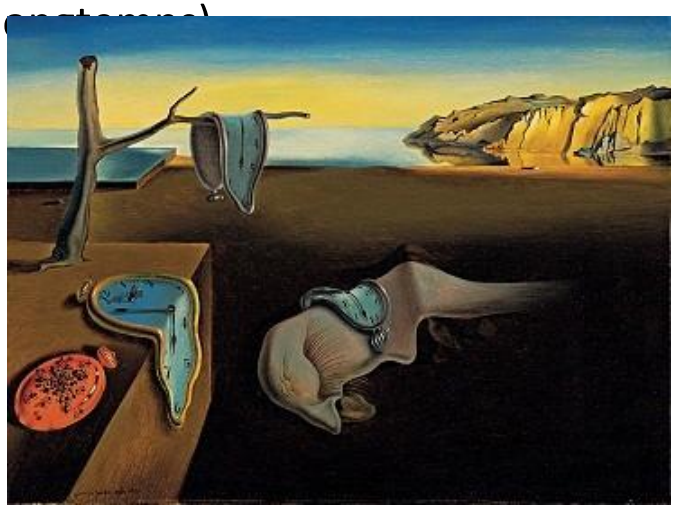

Ce n'est pas très long! Heureusement, le calcul est faux – nous avons oublié la relativité restreinte qui nous dit que **le temps se dilate pour une particule qui se déplace,** (pour nous qui sommes au repos, elle vie plus longtemps)

Comment mesurer une durée de vie courte ?

Par exemple, prenez une particule qui vit en moyenne 10^{-12} seconde
Quelle distance parcourt elle si elle va à une vitesse très proche de celle de la lumière?

$c = 3.10^{8}$ m/s

Donc elle parcourt 3.10^{-4} m, ou **0.3 mm**

Ce n'est pas très long! Heureusement, le calcul est faux – nous avons oublié la relativité restreinte qui nous dit que **le temps se dilate pour une particule qui se déplace,** (pour nous qui sommes au repos, elle vie plus longtemps).

$$t' = \frac{t}{\sqrt{1-\left(\frac{v}{c}\right)^2}}$$

Référentiel de la particule

Référentiel du Labo

Comment mesurer une durée de vie courte ?

Par exemple, prenez une particule qui vit en moyenne 10^{-12} seconde
Quelle distance parcourt elle si elle va à une vitesse très proche de celle de la lumière?

$c = 3.10^{8}$ m/s

Donc elle parcourt 3.10^{-4} m, ou **0.3 mm**

Ce n'est pas très long! Heureusement, le calcul est faux – nous avons oublié la relativité restreinte qui nous dit que **le temps se dilate pour une particule qui se déplace,** (pour nous qui sommes au repos, elle vie plus longtemps).

$$t' = \frac{t}{\sqrt{1-\left(\frac{v}{c}\right)^2}}$$

Typiquement au LHC, **une particule vivant 10^{-12} s**, va traverser le détecteur sur **1cm**. C' est suffisant pour pouvoir le mesurer!

Pourquoi la particule D^0 ?

Mais qu'a de spécial le D^0?

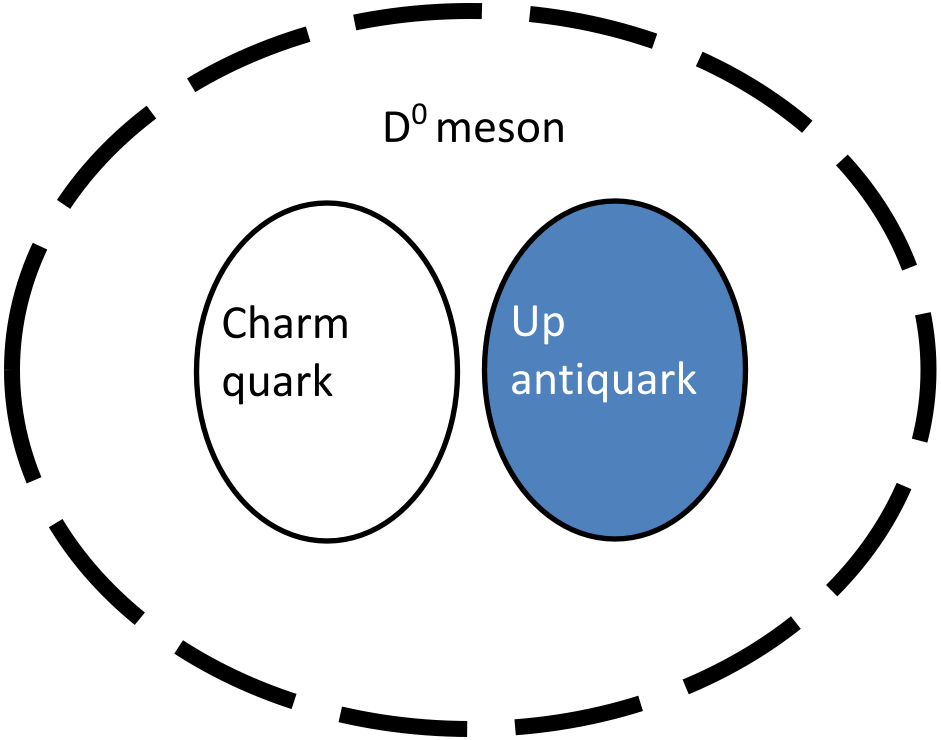

Mais qu'a de spécial le D^0?

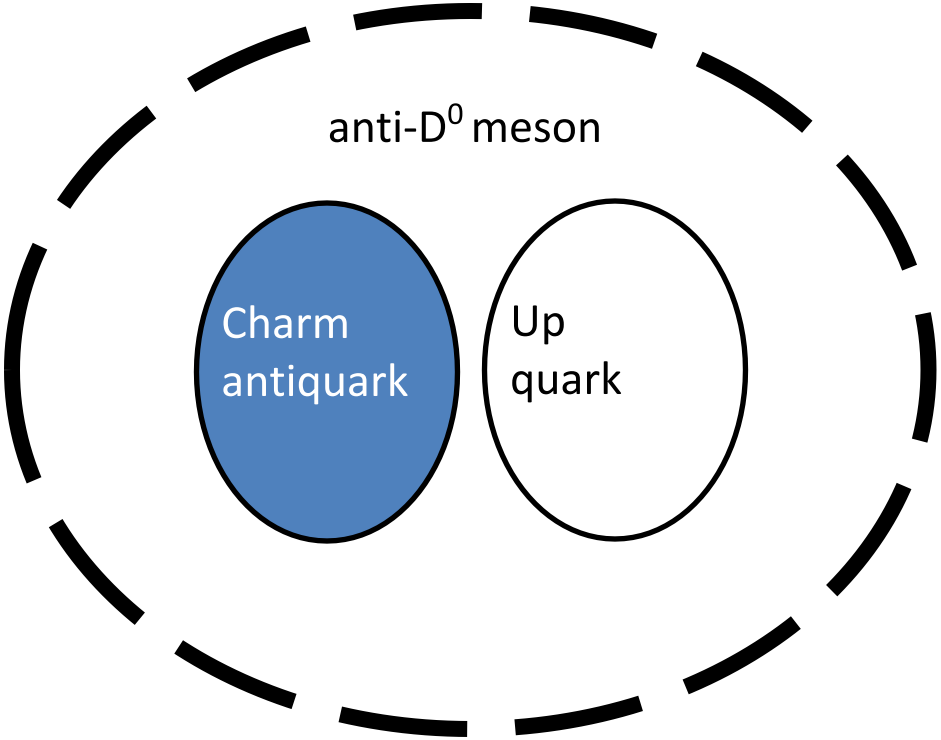

Mais qu'a de spécial le D^0?

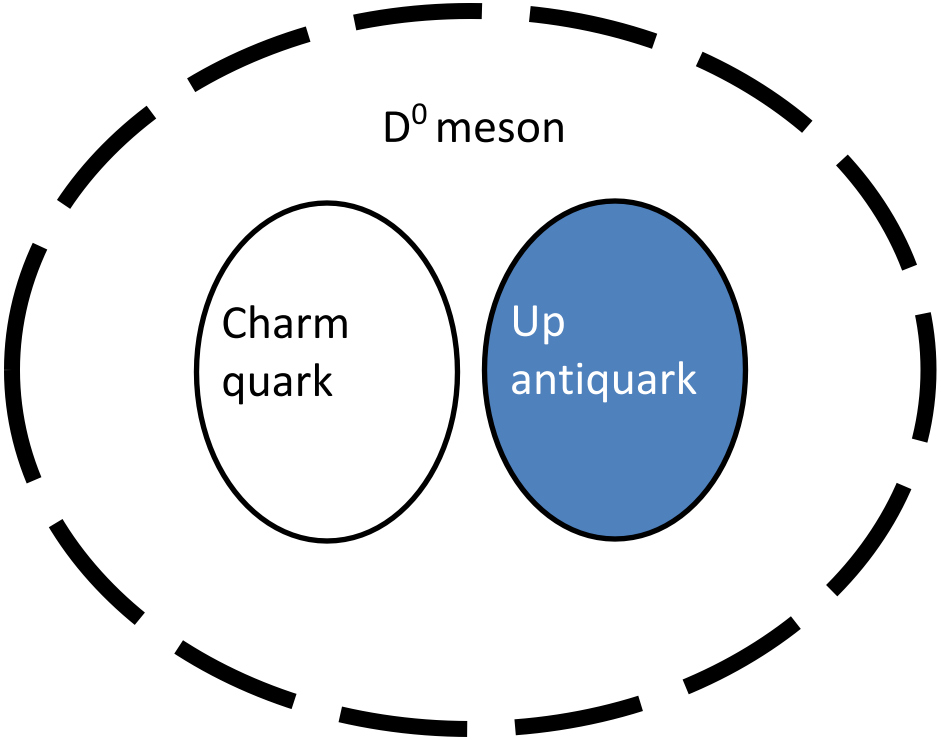

Il oscille!

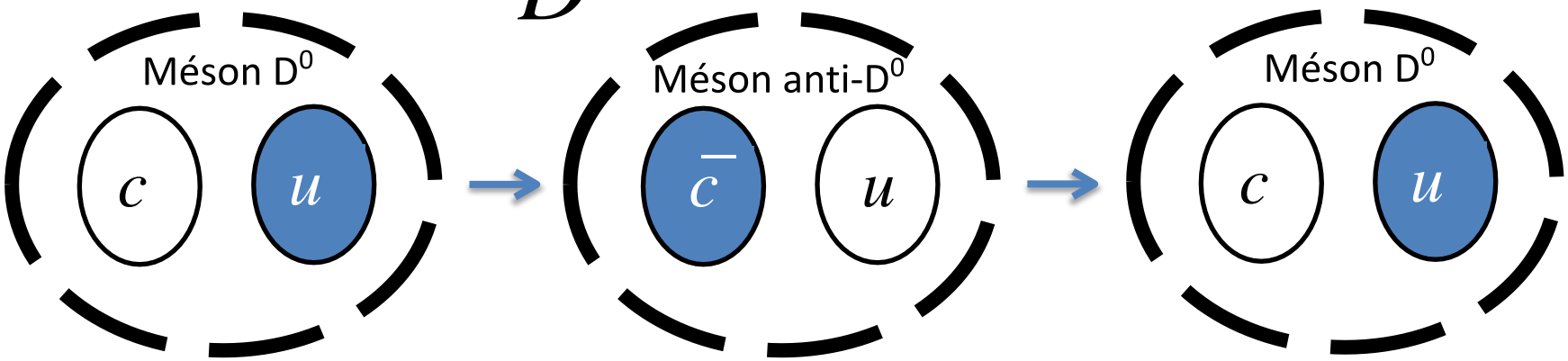

$$D^0 \rightarrow \overline{D}^0 \rightarrow D^0$$

- Le D^0 est une particule neutre : il peut **osciller entre matière et antimatière** avant de se désintégrer!

Pourquoi s'intéresser à l'anti-matière?

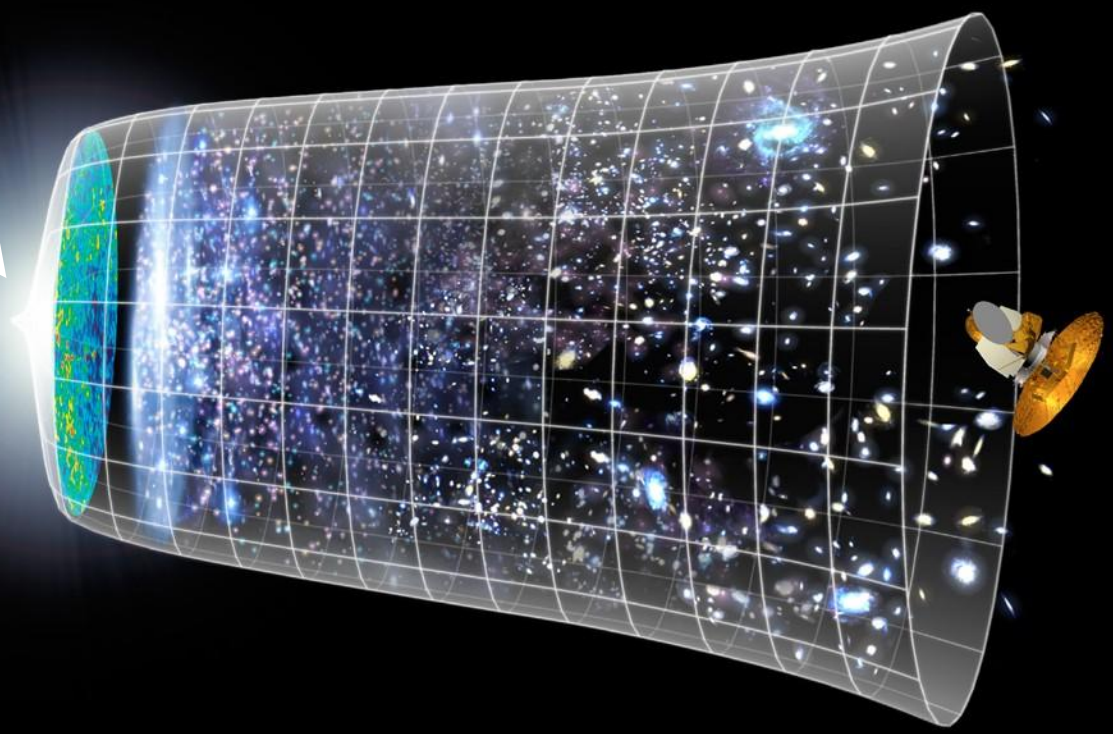

Création de matière et d' antimatière en quantité egale

31

Pourquoi s'intéresser à l'anti-matière?

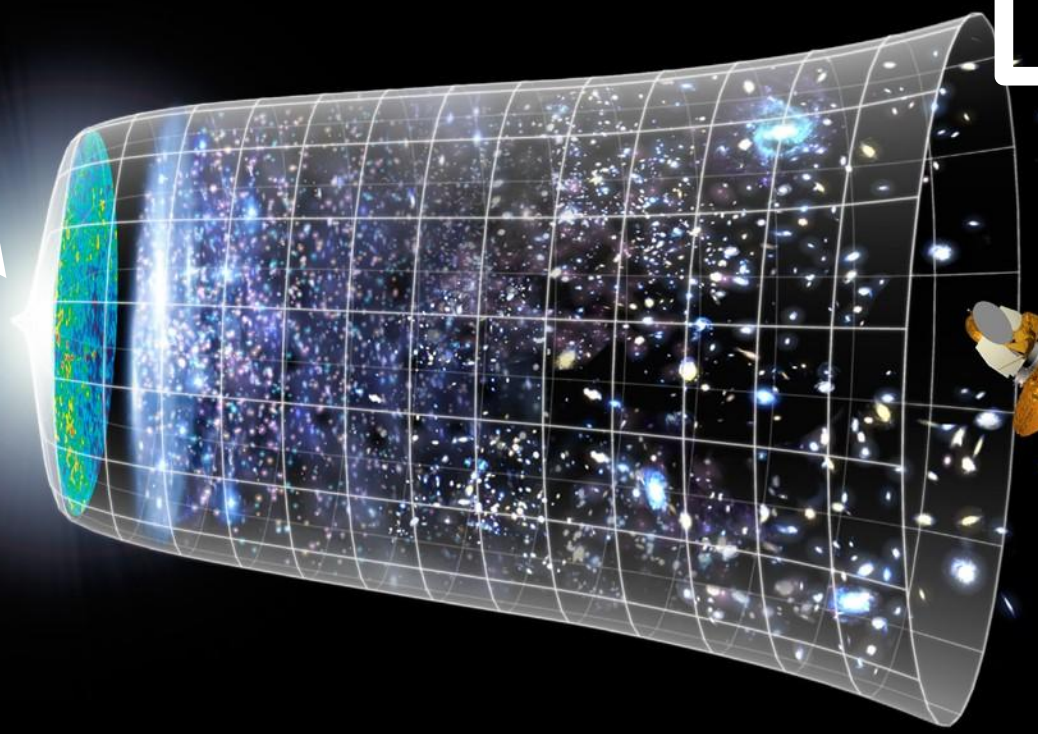

Création de matière et d' antimatière en quantité egale

Aujourd'hui : presque pas d'antimatière dans l'Univers

NASA/WMAP Science Team

32

Pourquoi s'intéresser à l'anti-matière?

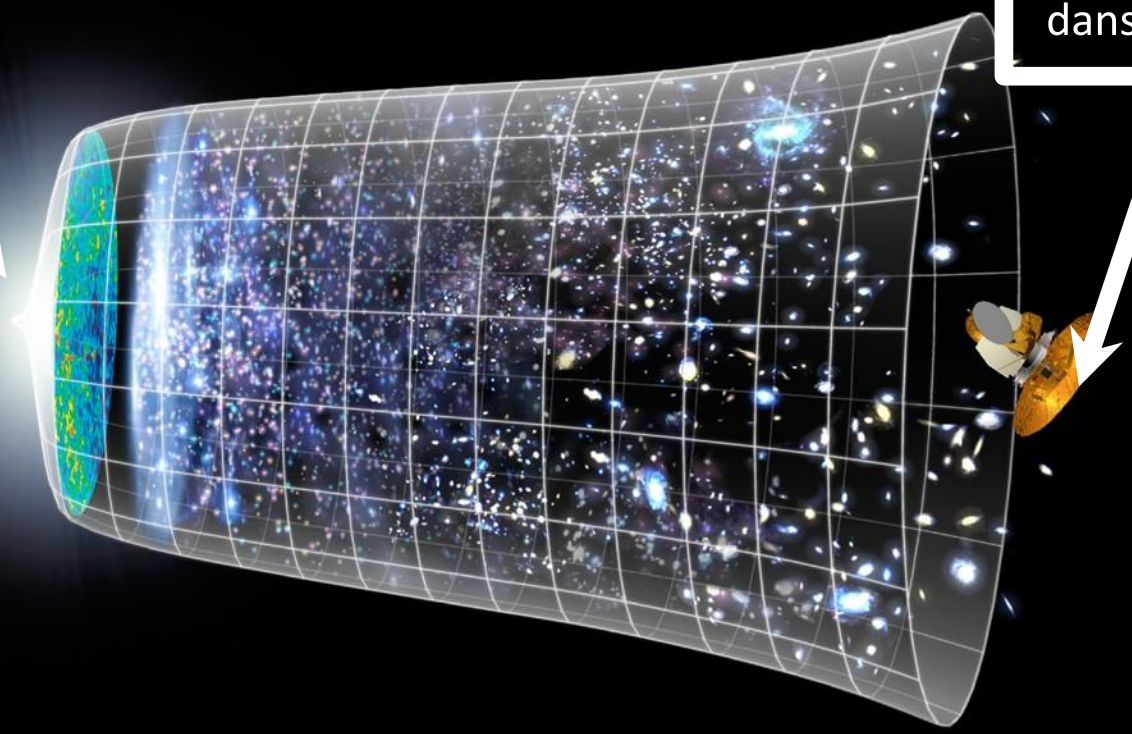

Création de matière et d' antimatière en quantité egale

Aujourd'hui : presque pas d'antimatière dans l'Univers

Mais où est donc passée l'anti-matière?

33

Il oscille!

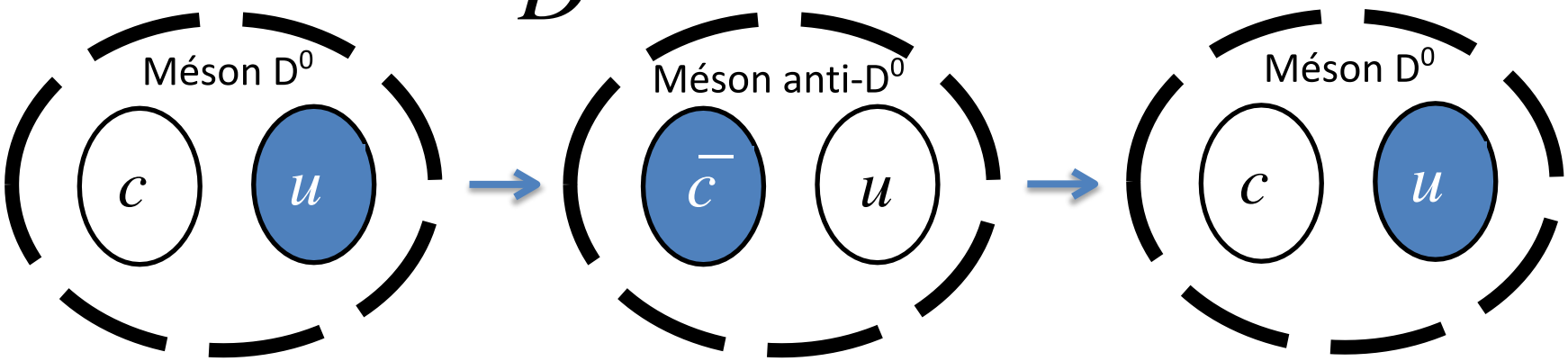

$$D^0 \rightarrow \overline{D}^0 \rightarrow D^0$$

- Le D^0 est une particule neutre : il peut **osciller entre matière et antimatière** avant de se désintégrer!

- Une telle particule peut donc nous donner des indices sur ce qui fait la **différence entre la matière et l'antimatière**.

Le détecteur LHCb au LHC

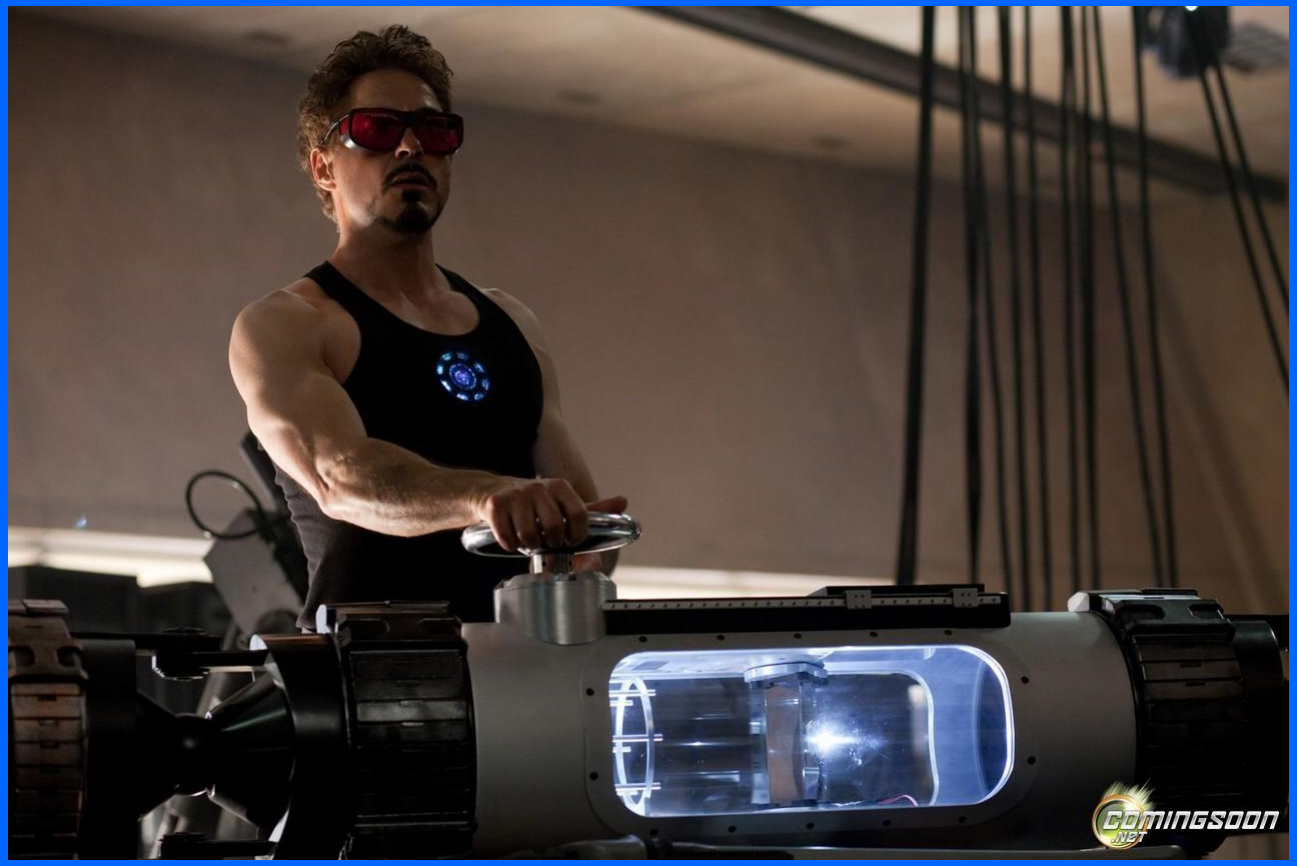

Large Hadron Collider @ CERN

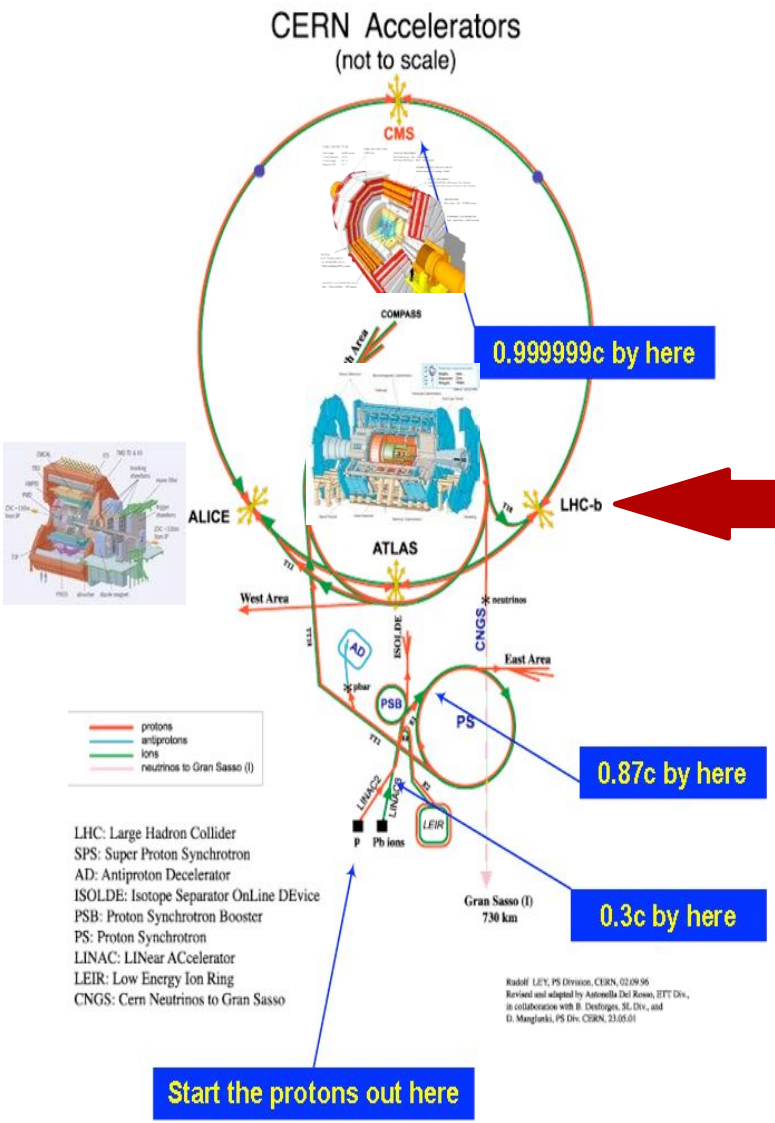

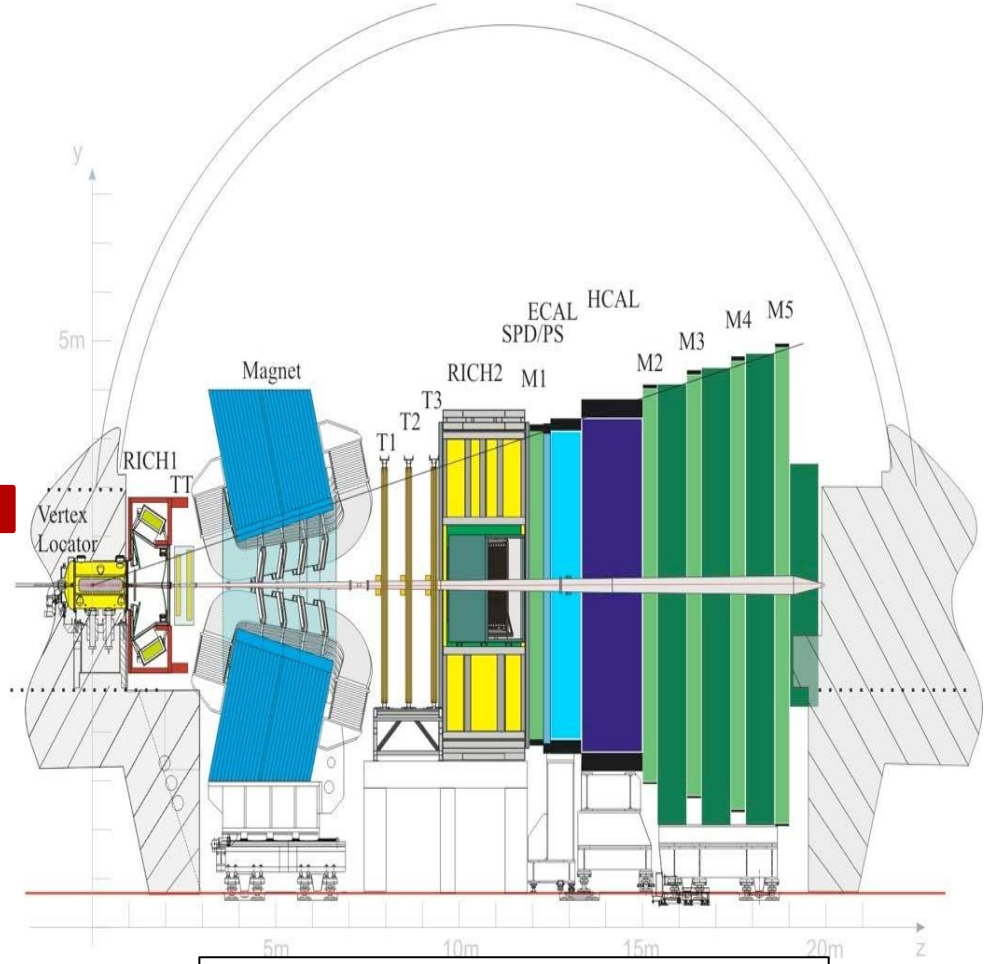

Le détecteur LHCb

Les protons entrent en collision…

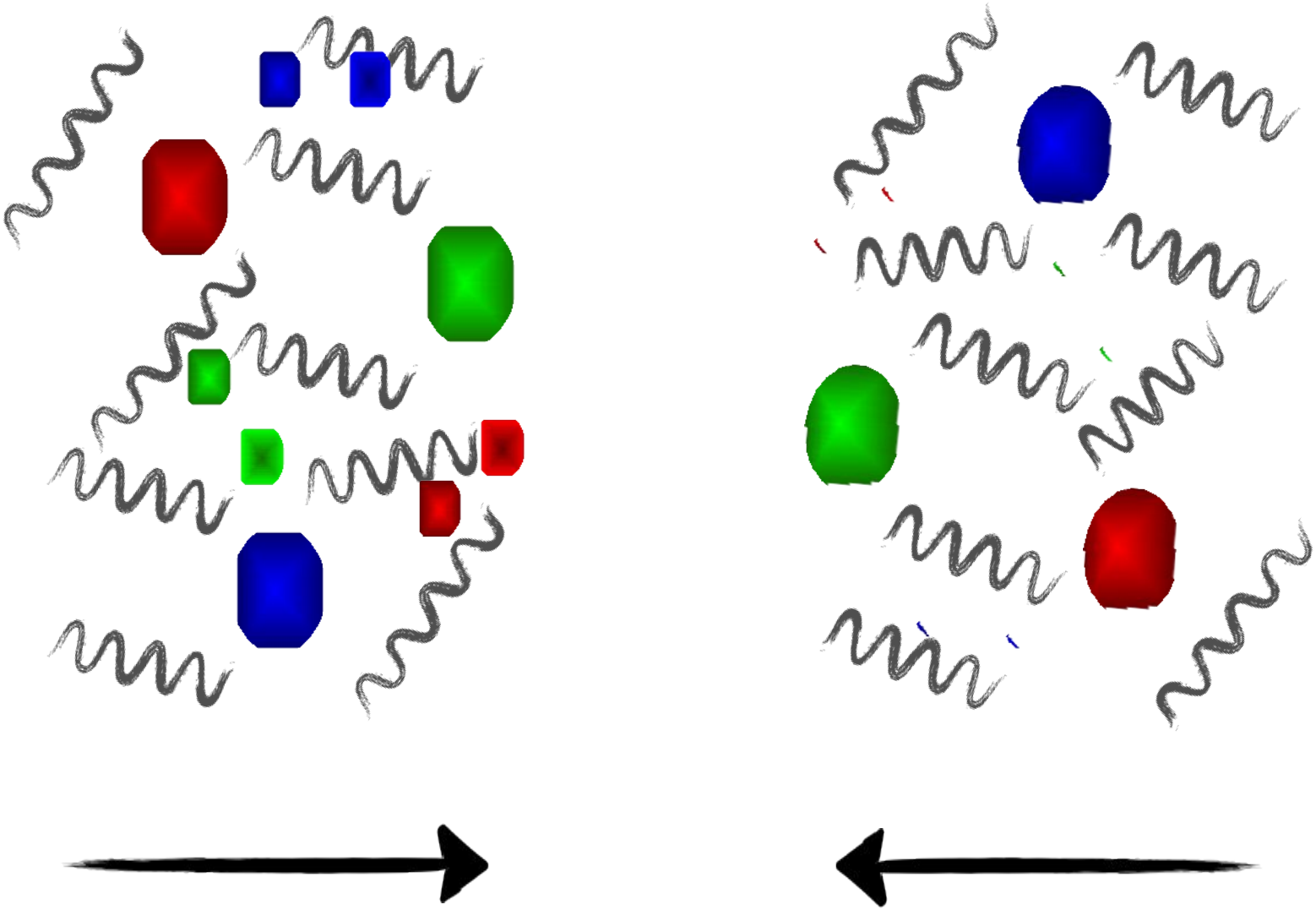

Les protons entrent en collision …

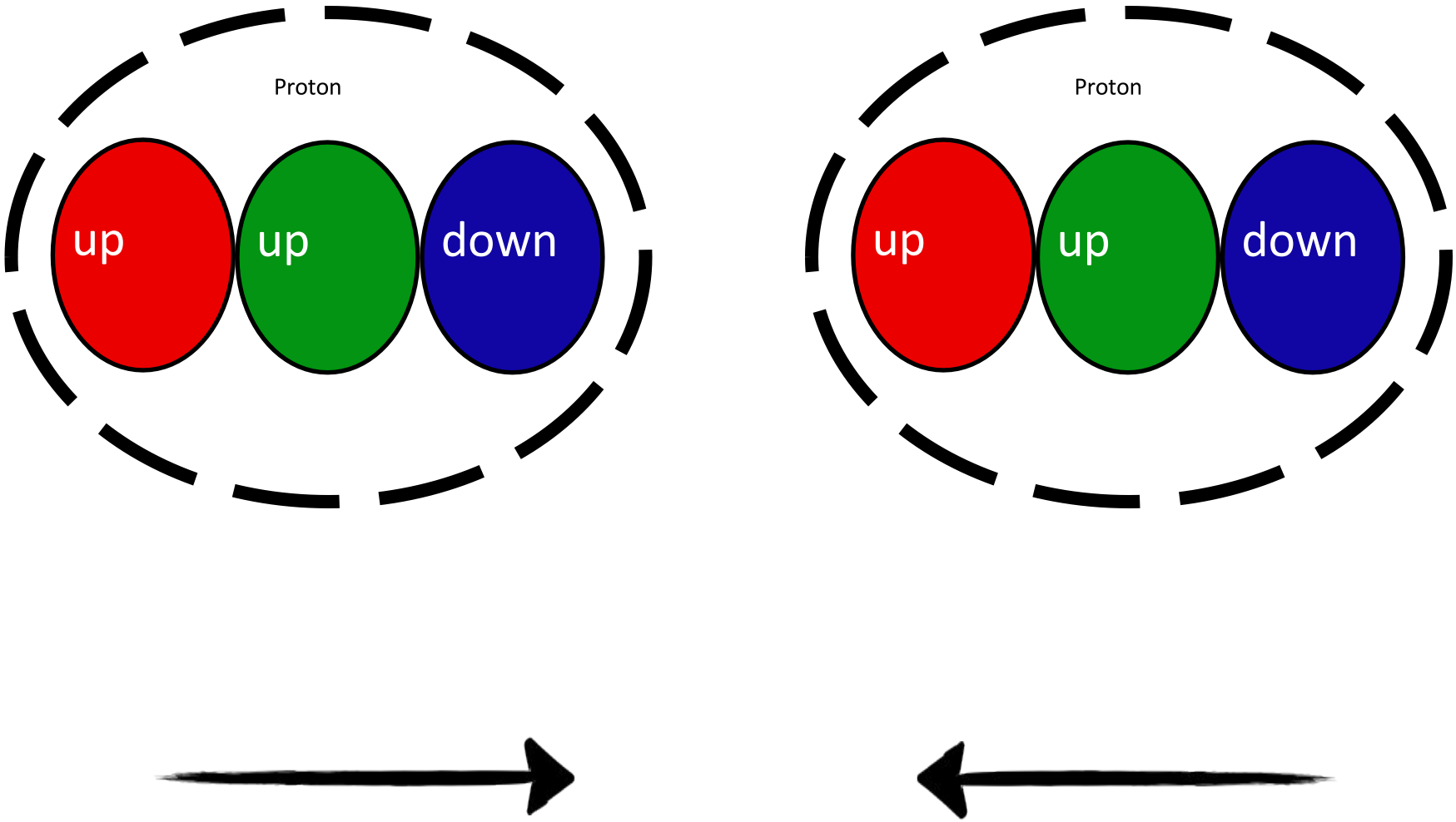

Les protons entrent en collision…

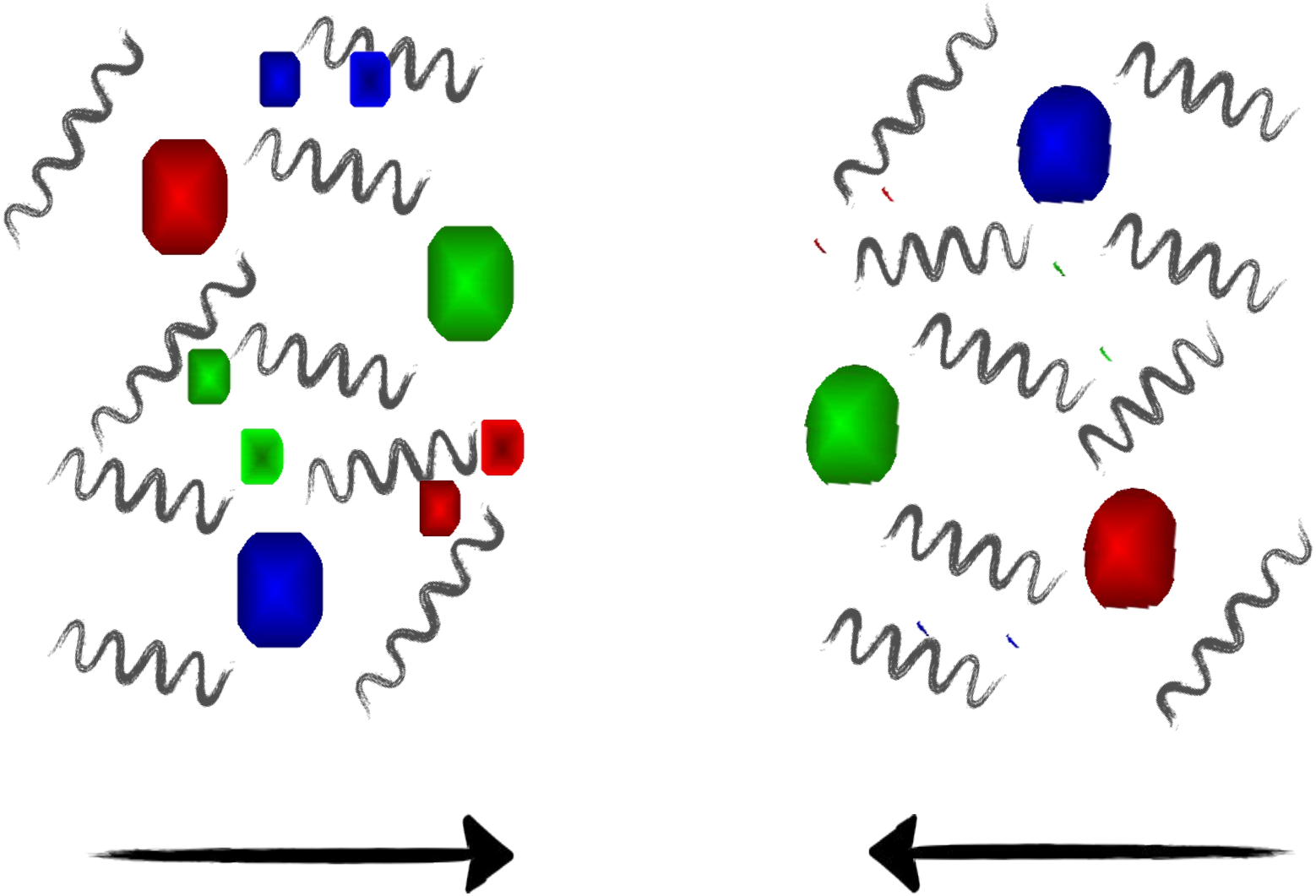

Les protons entrent en collision…

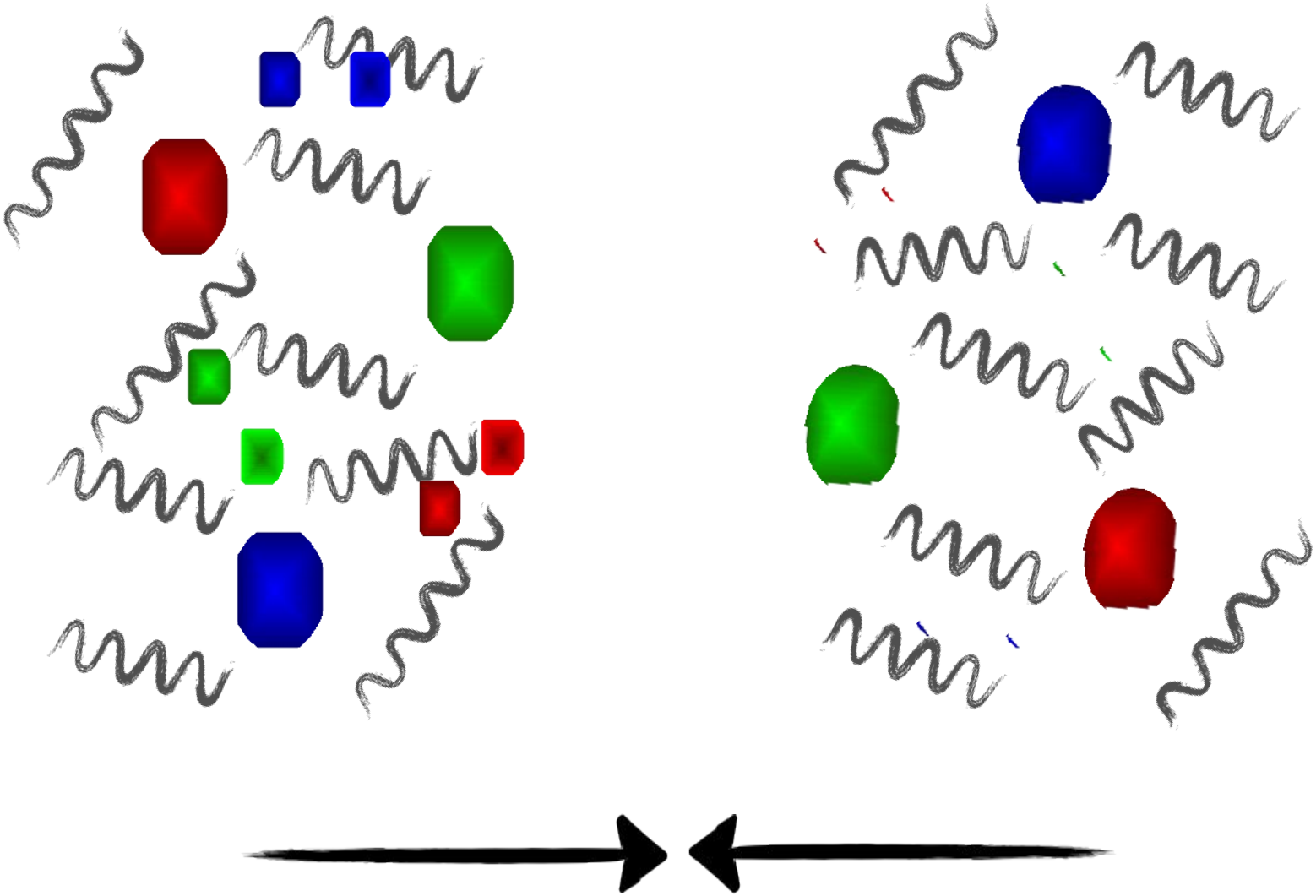

Les protons entrent en collision…

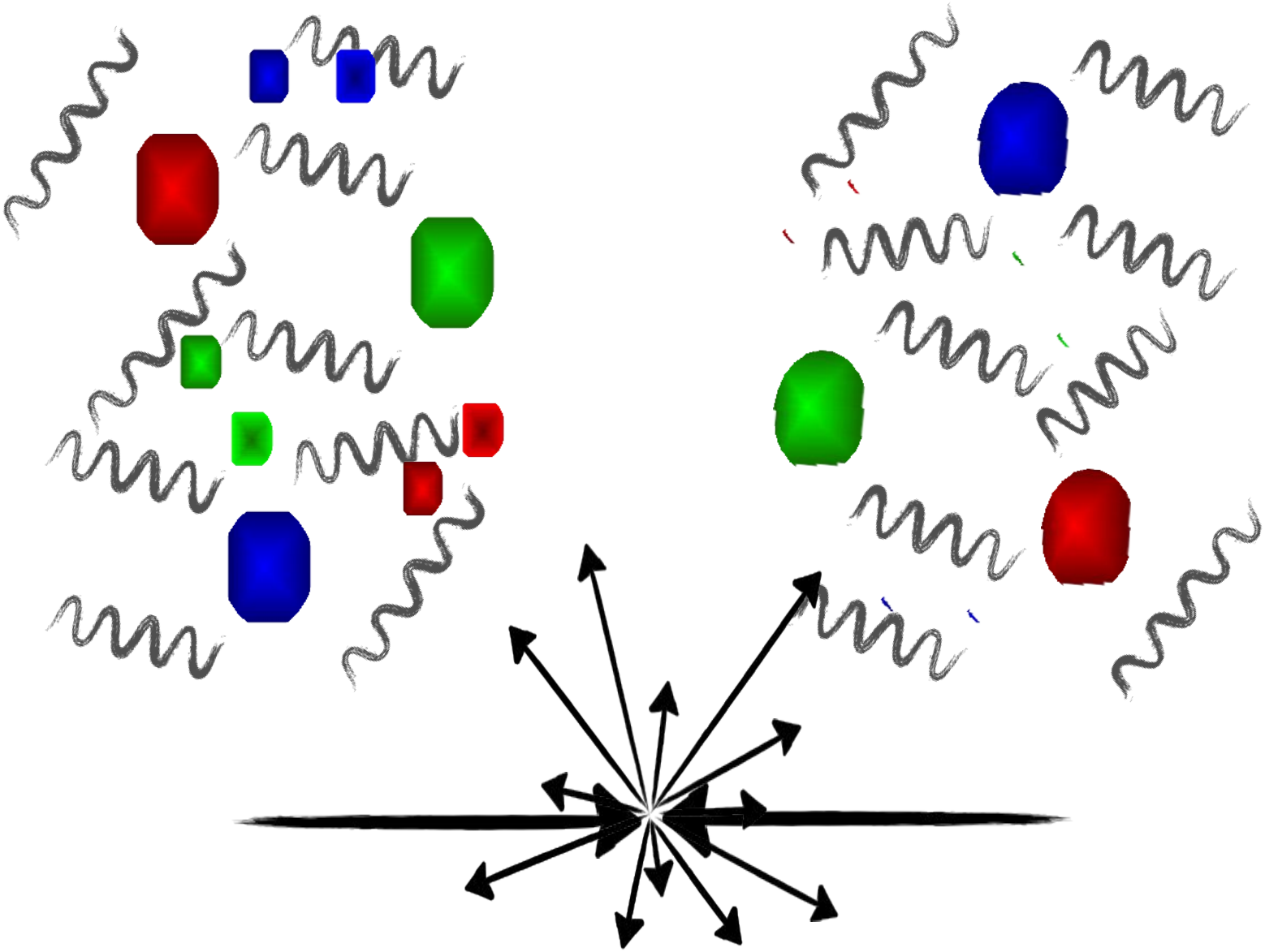

Les protons entrent en collision…

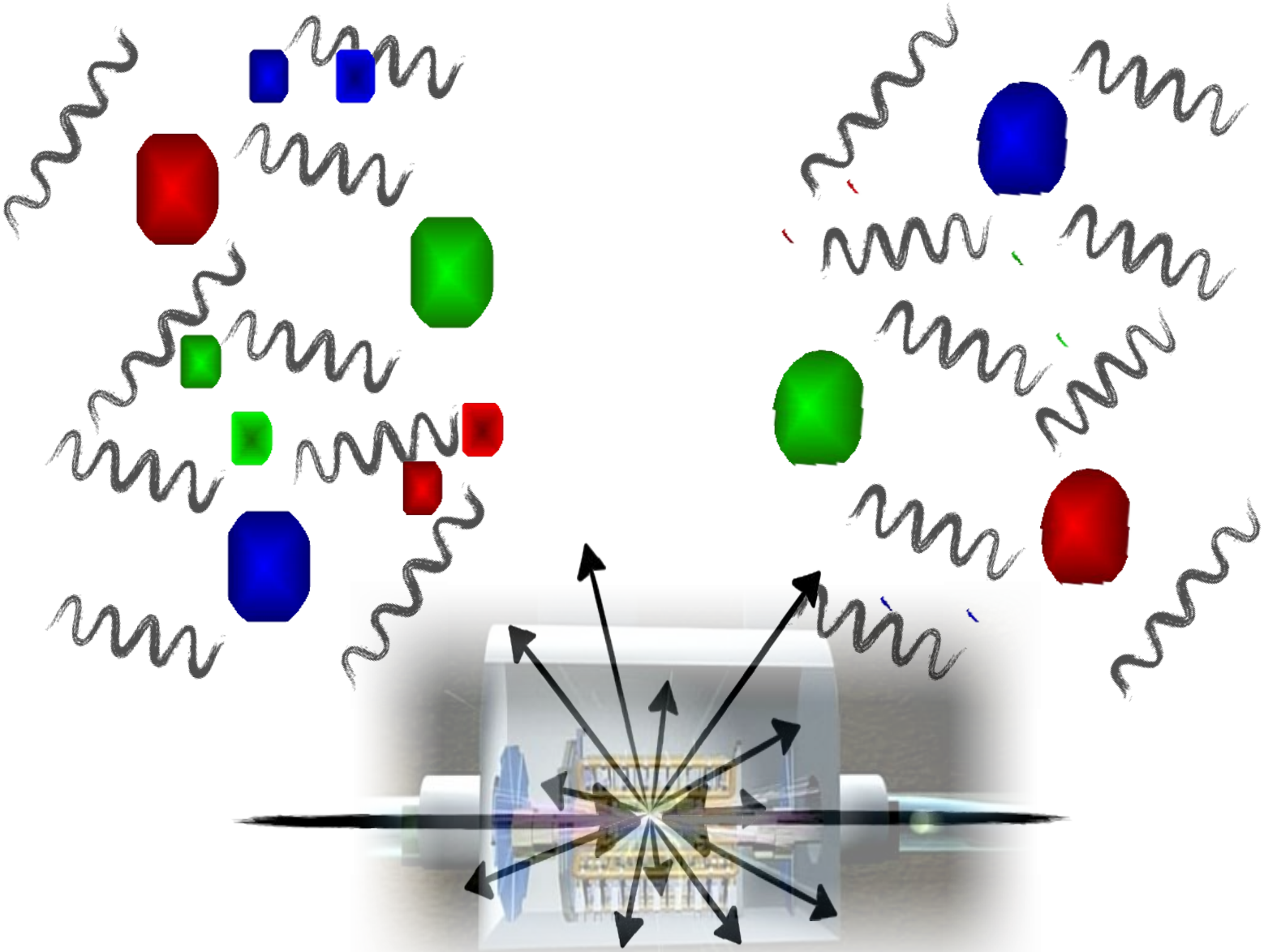

LHCb @ LHC

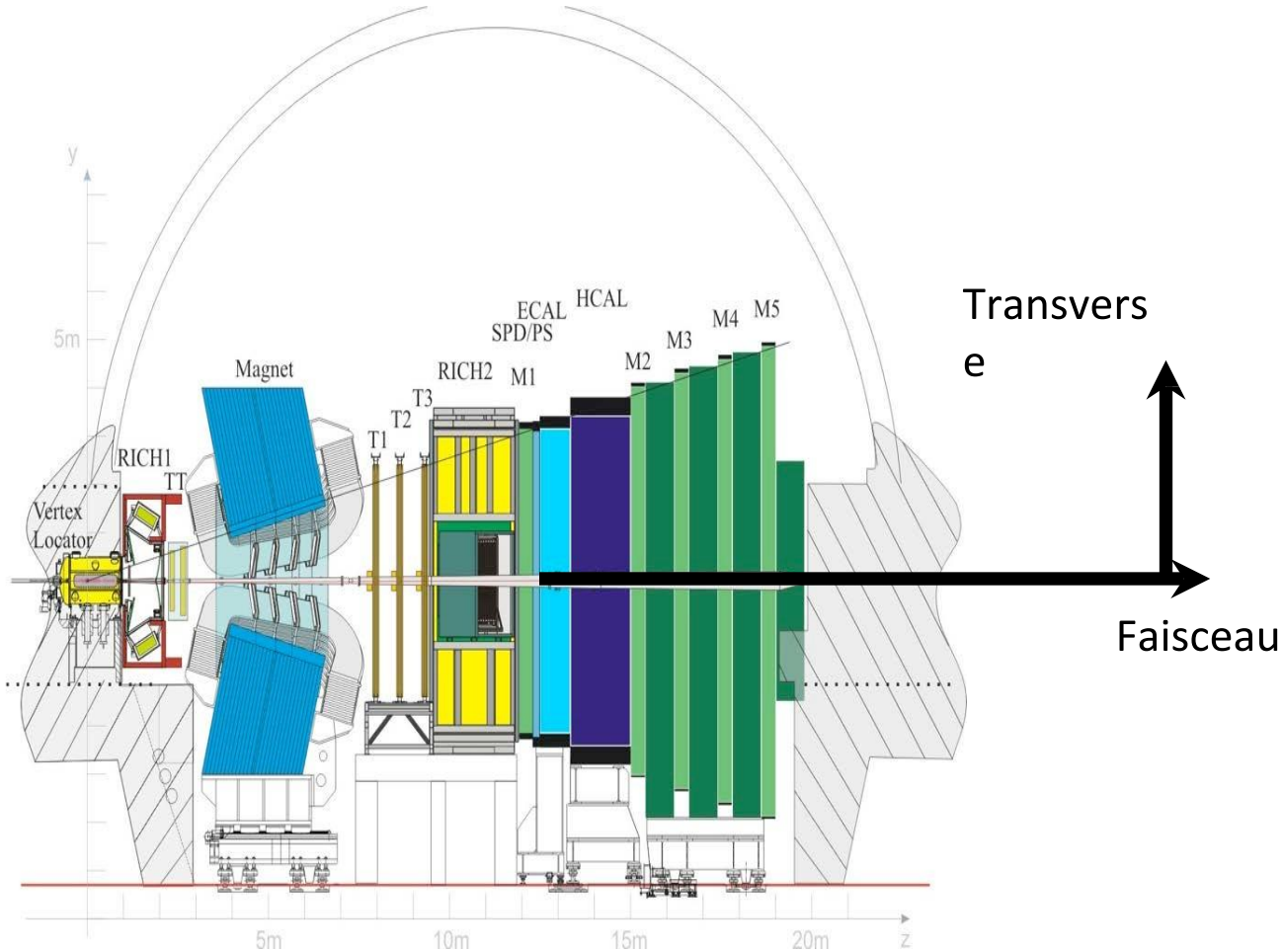

p_T = impulsion transverse

$$\vec{p} = m\vec{v}$$

LHCb @ LHC

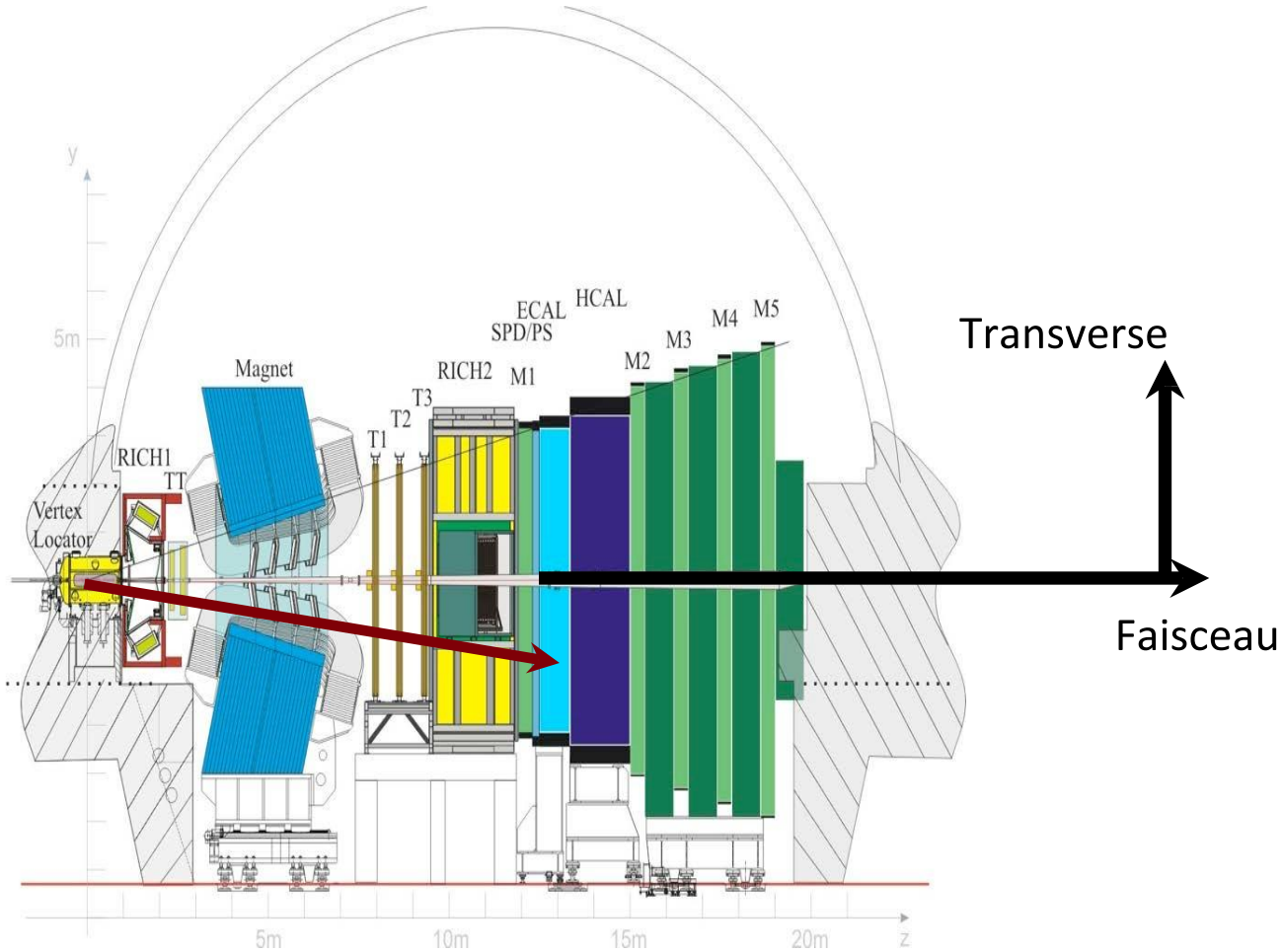

- ➡ ELECTRONS
- ➡ PHOTONS

- Chaque particule dépose son énergie dans les différents sous-détecteurs.

LHCb @ LHC

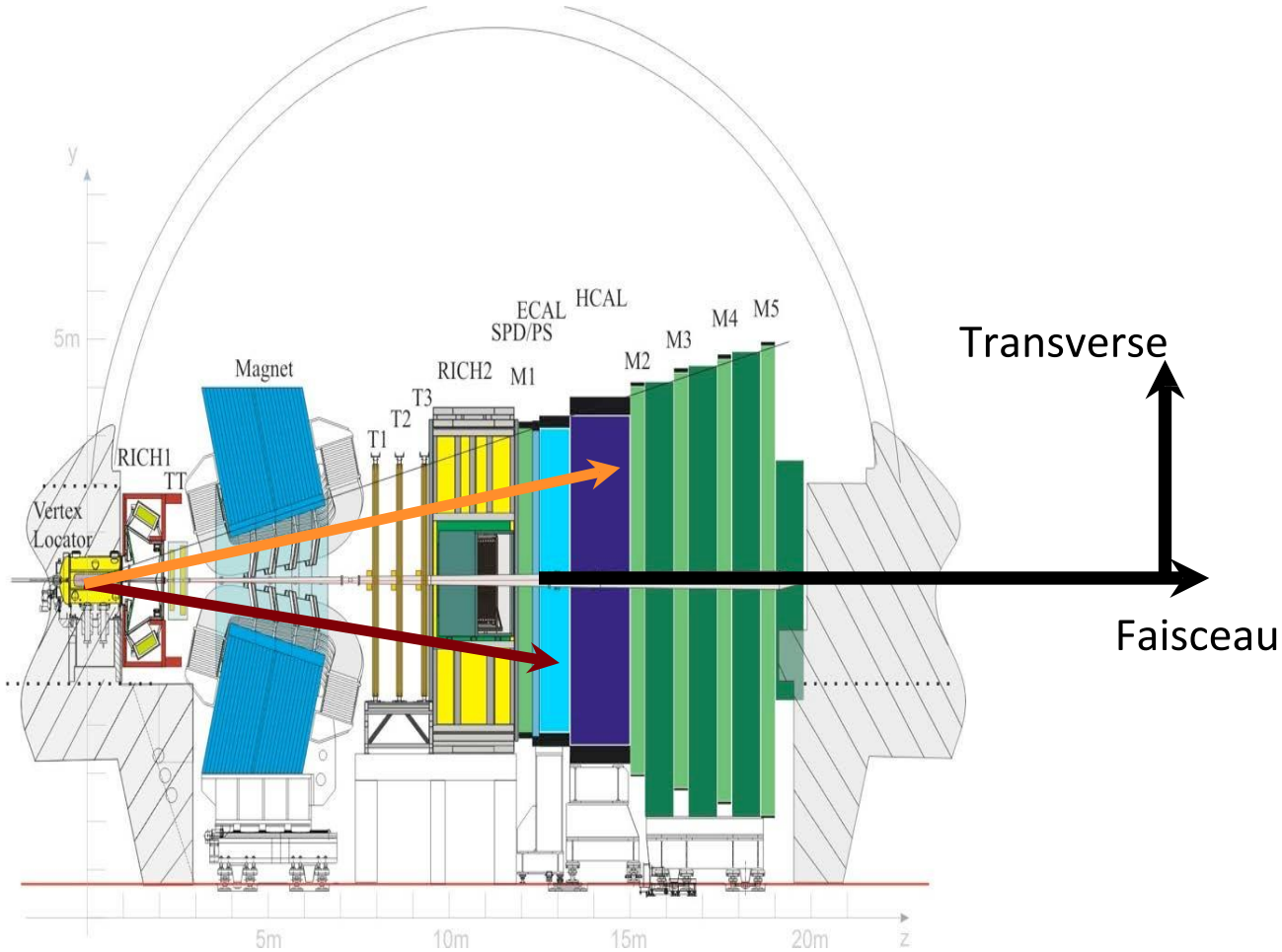

- ELECTRONS
- PHOTONS
- HADRONS

- Chaque particule dépose son énergie dans les différents sous-détecteurs.

LHCb @ LHC

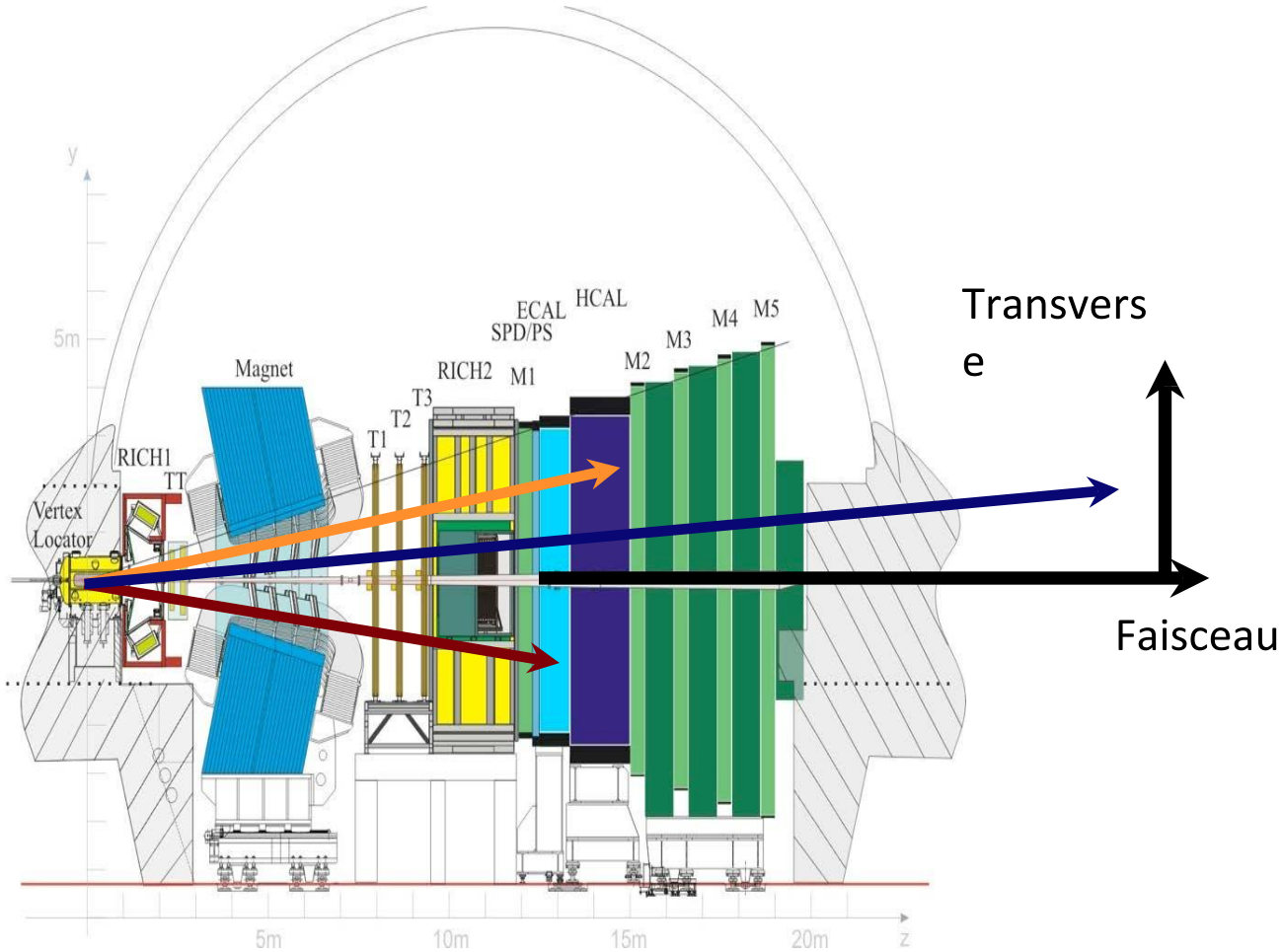

➡ ELECTRONS

➡ PHOTONS

➡

HADRONS

➡MUONS

- Chaque particule dépose son énergie dans les différents sous-détecteurs.
- De ces dépôts d'énergie on déduit : Energie totale, Vitesse, position…

Comment mesure-t-on une masse?

Comment mesurer une masse?

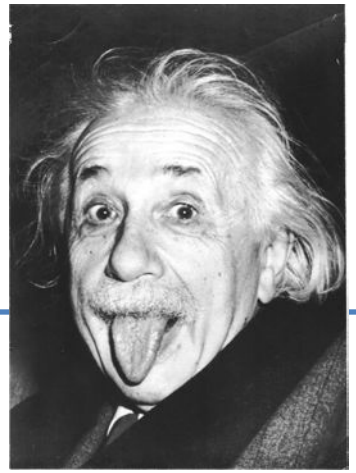

$\vec{p} \approx m\vec{v}$

- Einstein nous dit:

$$m = \sqrt{E^2 - \vec{p}^2}$$

Comment mesurer une masse?

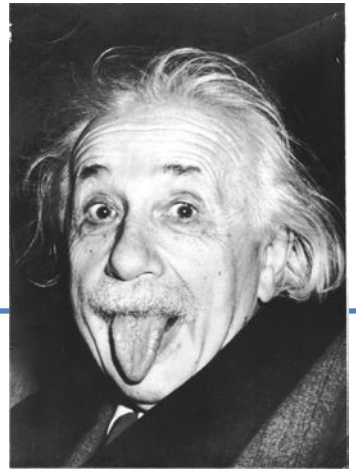

$\vec{p} \approx m\vec{v}$

- Einstein nous dit:

$$m = \sqrt{E^2 - \vec{p}^2}$$

- On mesure l'**énergie** et l'**impulsion** de notre particule: on en déduit sa masse.

Comment mesurer une masse?

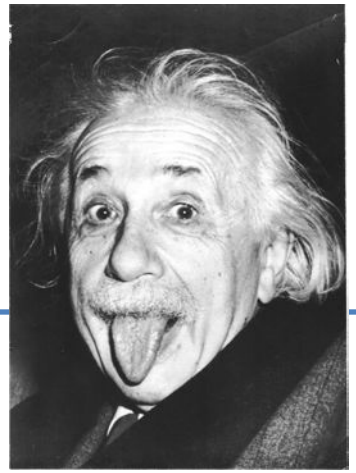

$\vec{p} \approx m\vec{v}$

- Einstein nous dit:

$$m = \sqrt{E^2 - \vec{p}^2}$$

- On mesure l'**énergie** et l'**impulsion** de notre particule: on en déduit sa masse.

- Le méson D^0 se **désintègre**, sans traverser tout le détecteur!

Comment mesurer une masse?

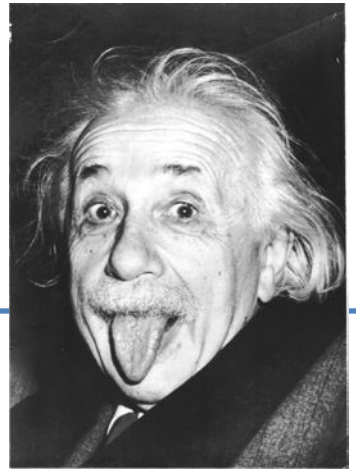

$\vec{p} \approx m\vec{v}$

- Einstein nous dit:

$$m = \sqrt{E^2 - \vec{p}^2}$$

- On mesure l'**énergie** et l'**impulsion** de notre particule: on en déduit sa masse.

- Le méson D^0 se **désintègre**, sans traverser tout le détecteur!

- Il donne deux mésons, un **Kaon** et un **Pion**, qui eux traversent tout le détecteur:

$$D^0 \rightarrow K^+\pi^-$$

- On mesure plutôt l'énergie-impulsion du Kaon et du Pion.

Comment mesurer une impulsion?

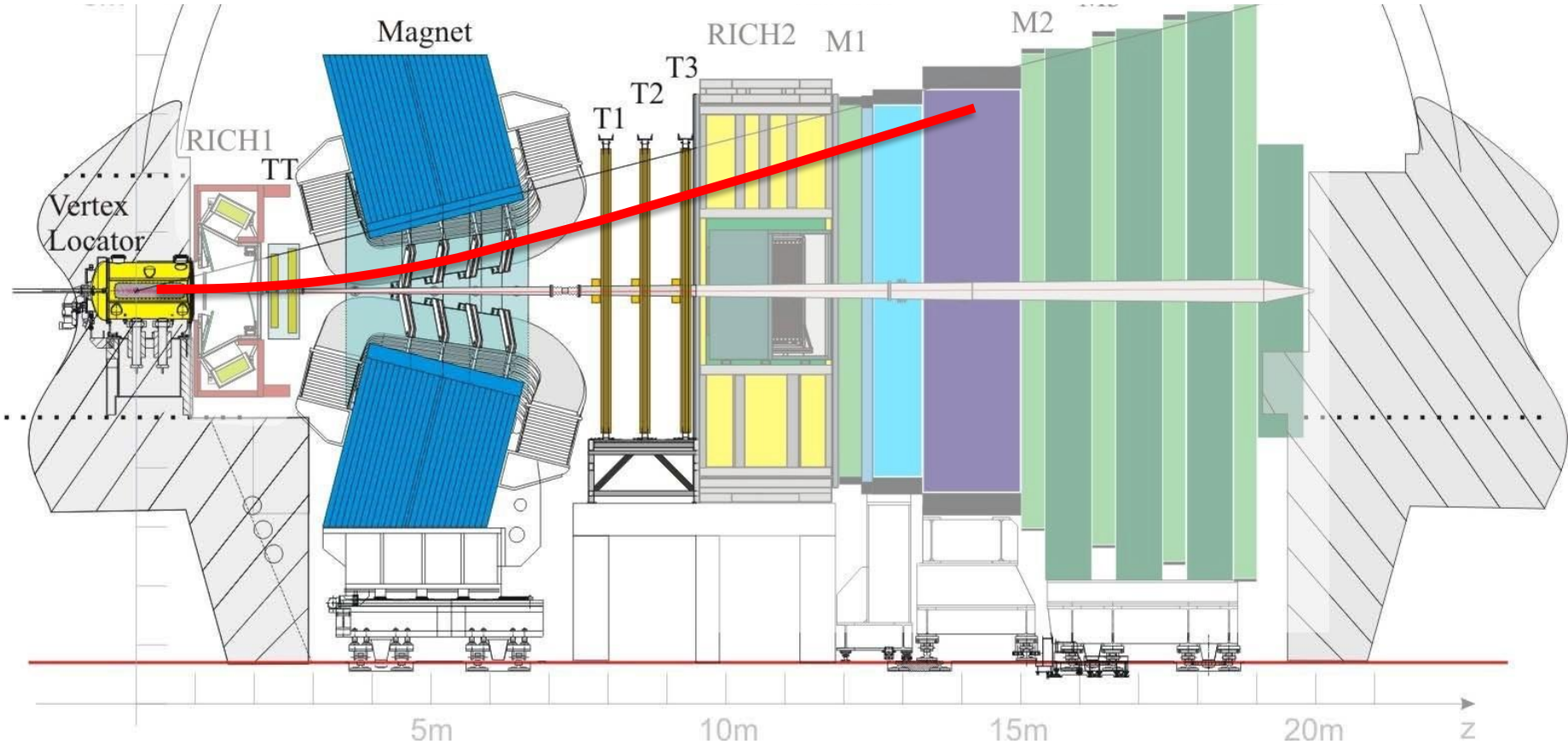

- Champ magnétique courbe les trajectoires des particules chargées.
- Courbure des trajectoires → impulsion

Résumé

- Les particules ont un temps de vie car elles se désintègrent en des particules plus légères.
- Chaque particule à son propre temps de vie.
- Pour mesurer son temps de vie:
  - Production avec une collision proton-proton
  - Détection de la désintégration, grâce au traces laissées dans le détecteur (dépôts d'énergie).

Questions ?

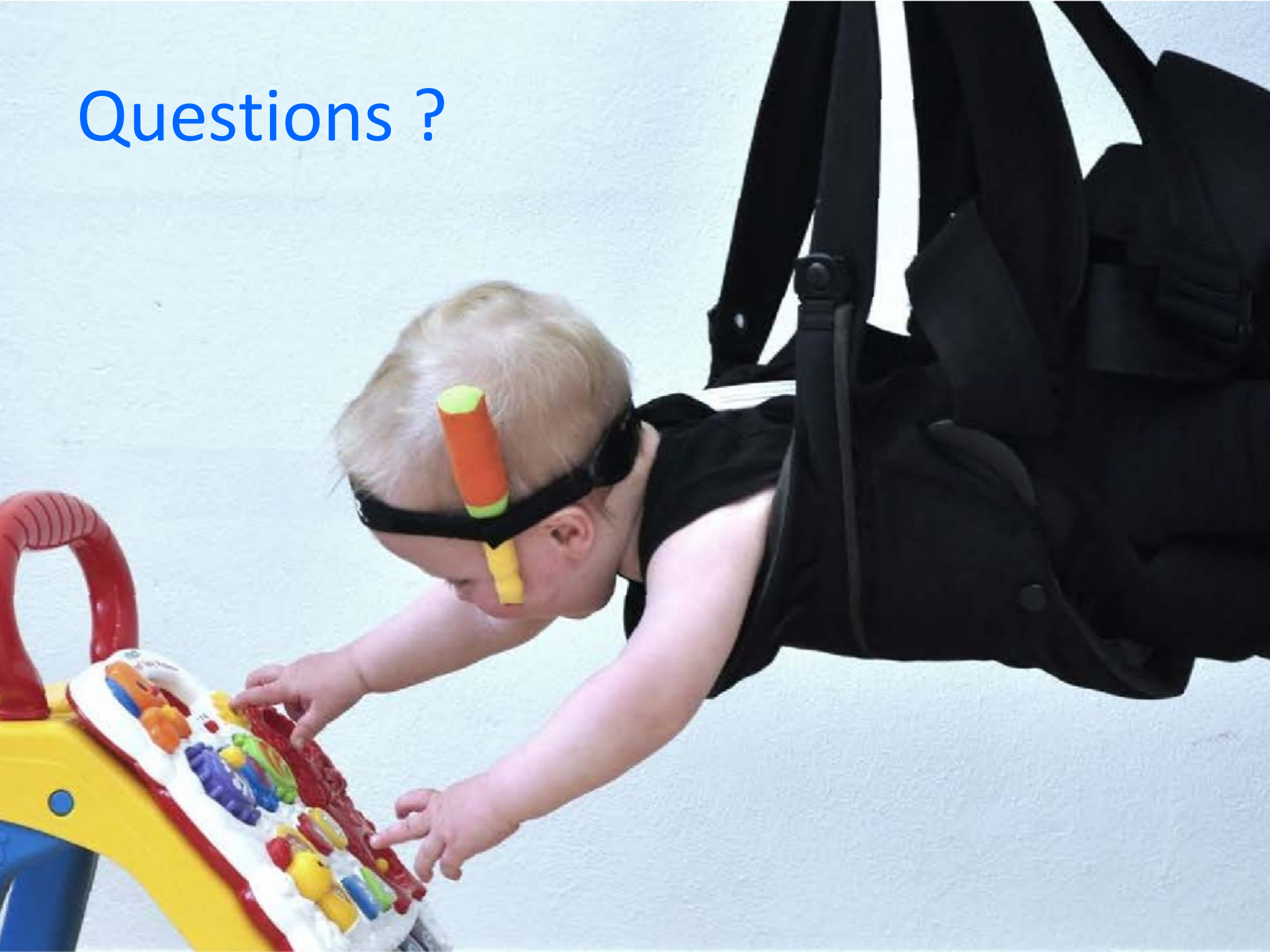